关于认识直角锐角钝角

判断一下，哪些是角？

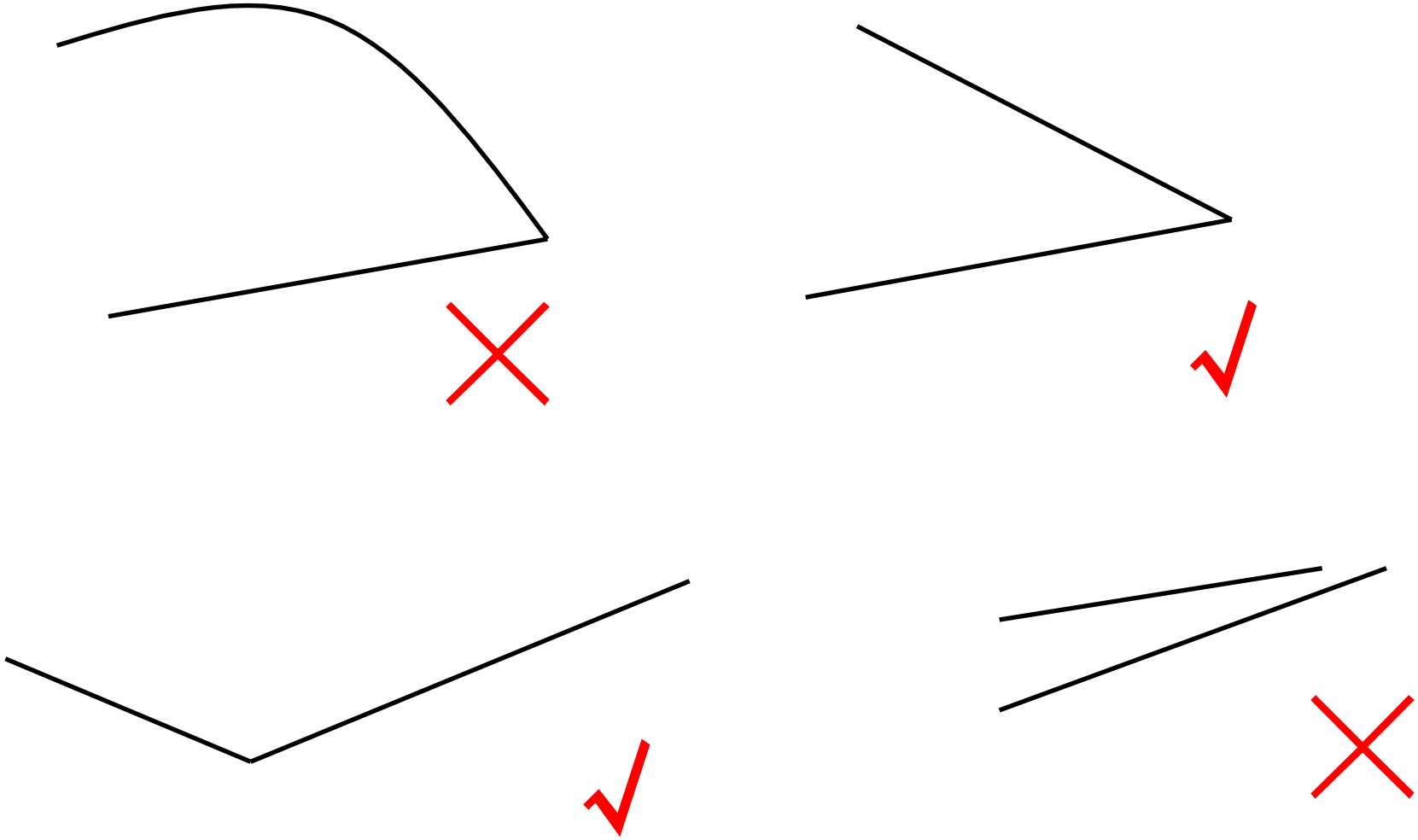

我来比一比

第一组

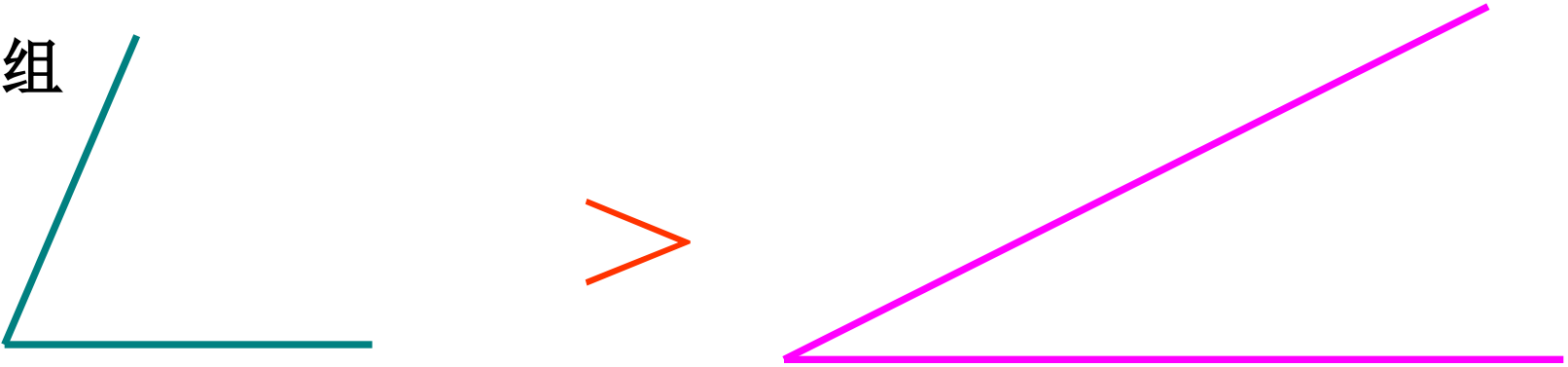

第二组

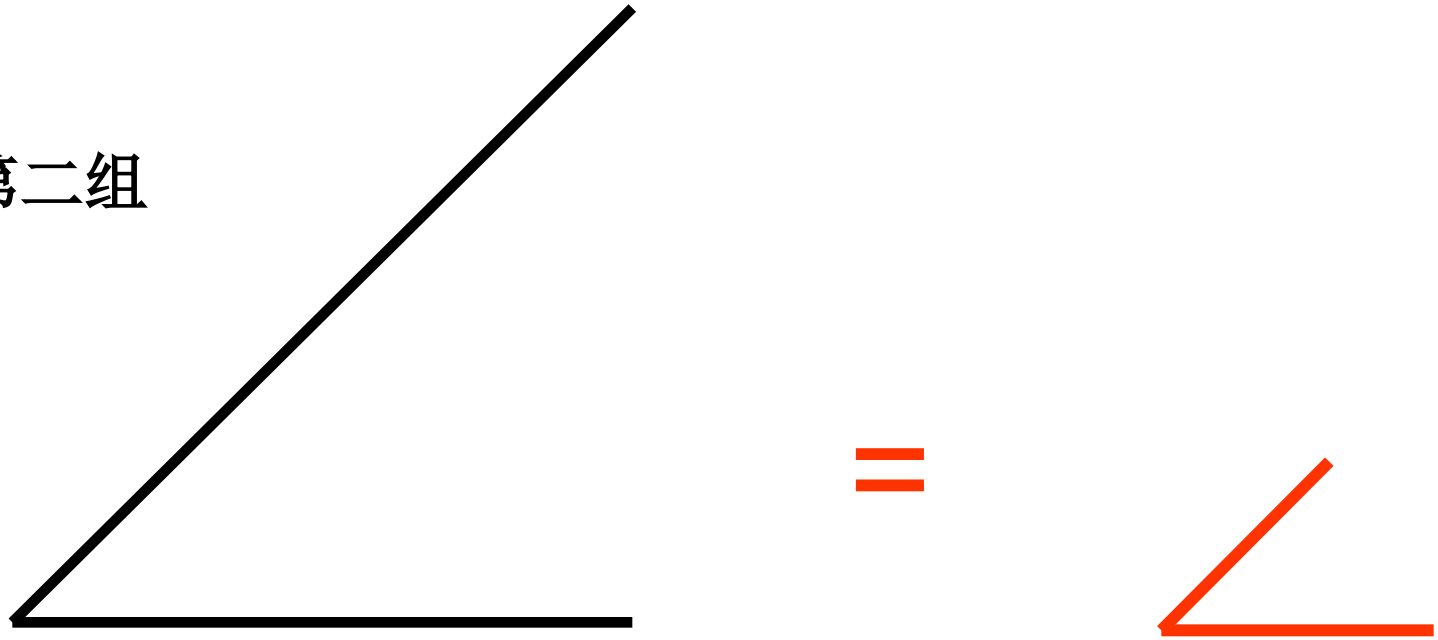

认识直角、锐角、钝角

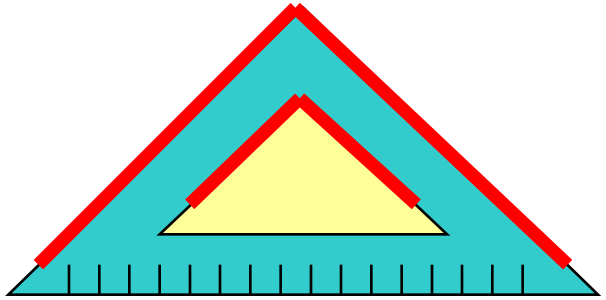

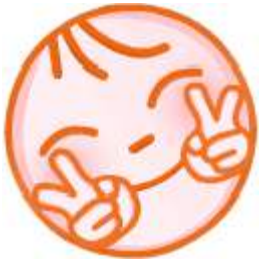

请同学们判断一下：

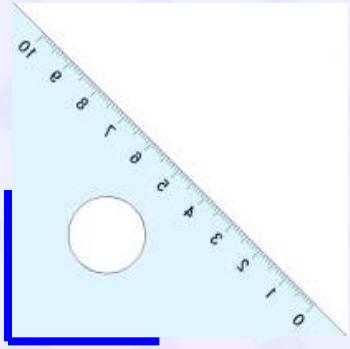

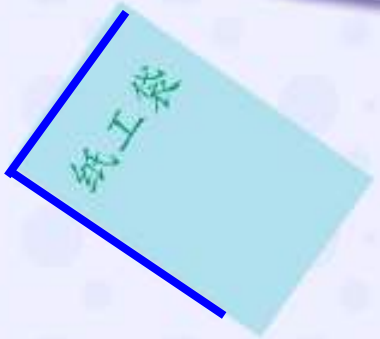

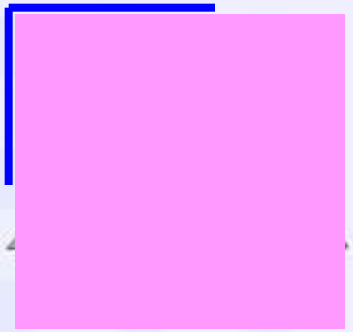

下面三个角分别是什么角？

上面三个角都是直角。

直角都直样是一样大的吗？

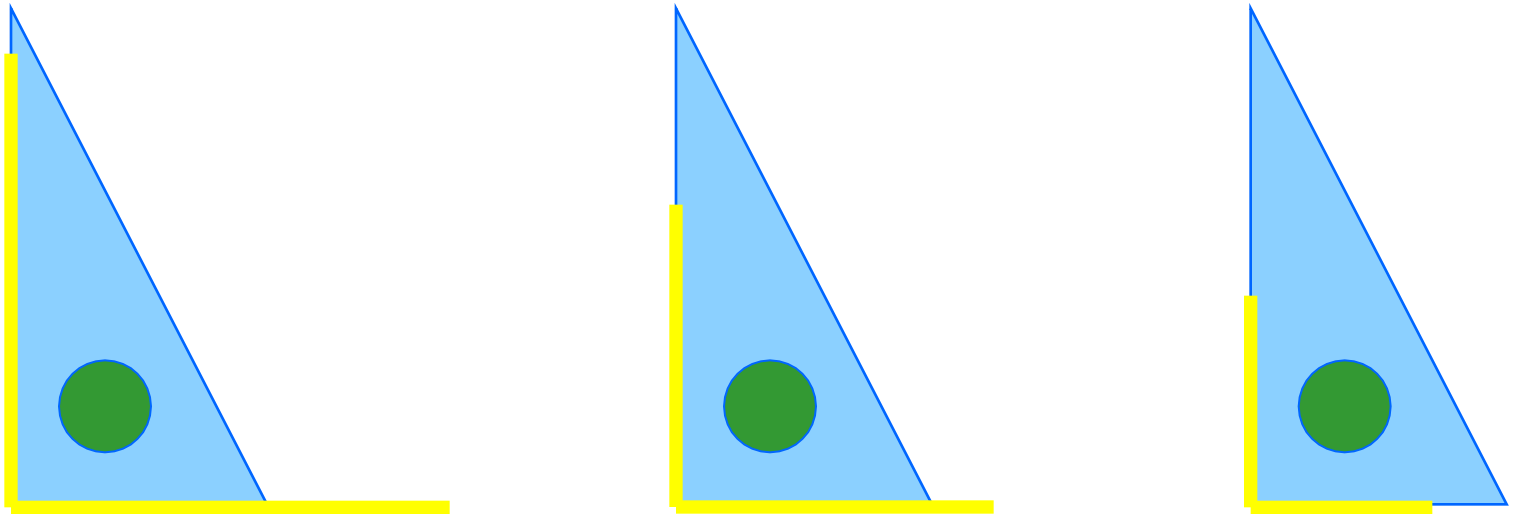

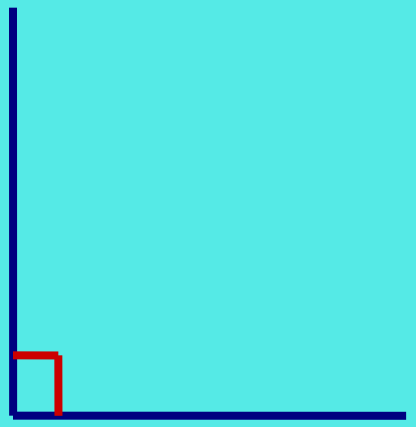

直角一般都是用这种特殊的符号表示。

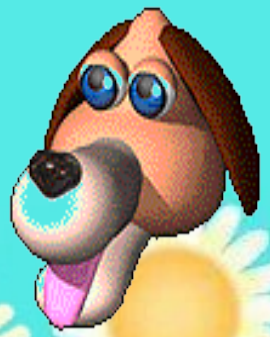

三角尺上的三个角中，有一个是直角。

要知道一个角是不是直角，可以用三角尺上的直角比一比。

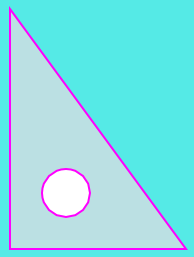

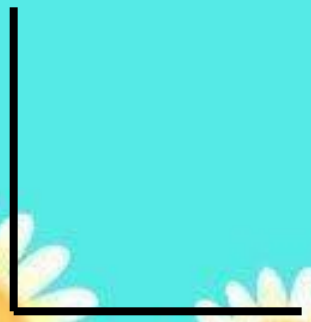

直角

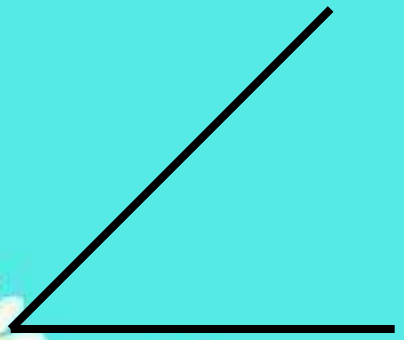

这个角比直角小，叫做锐角

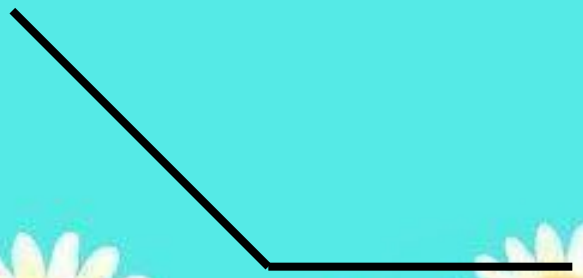

这个角比直角大，叫做钝角

练一练

1．

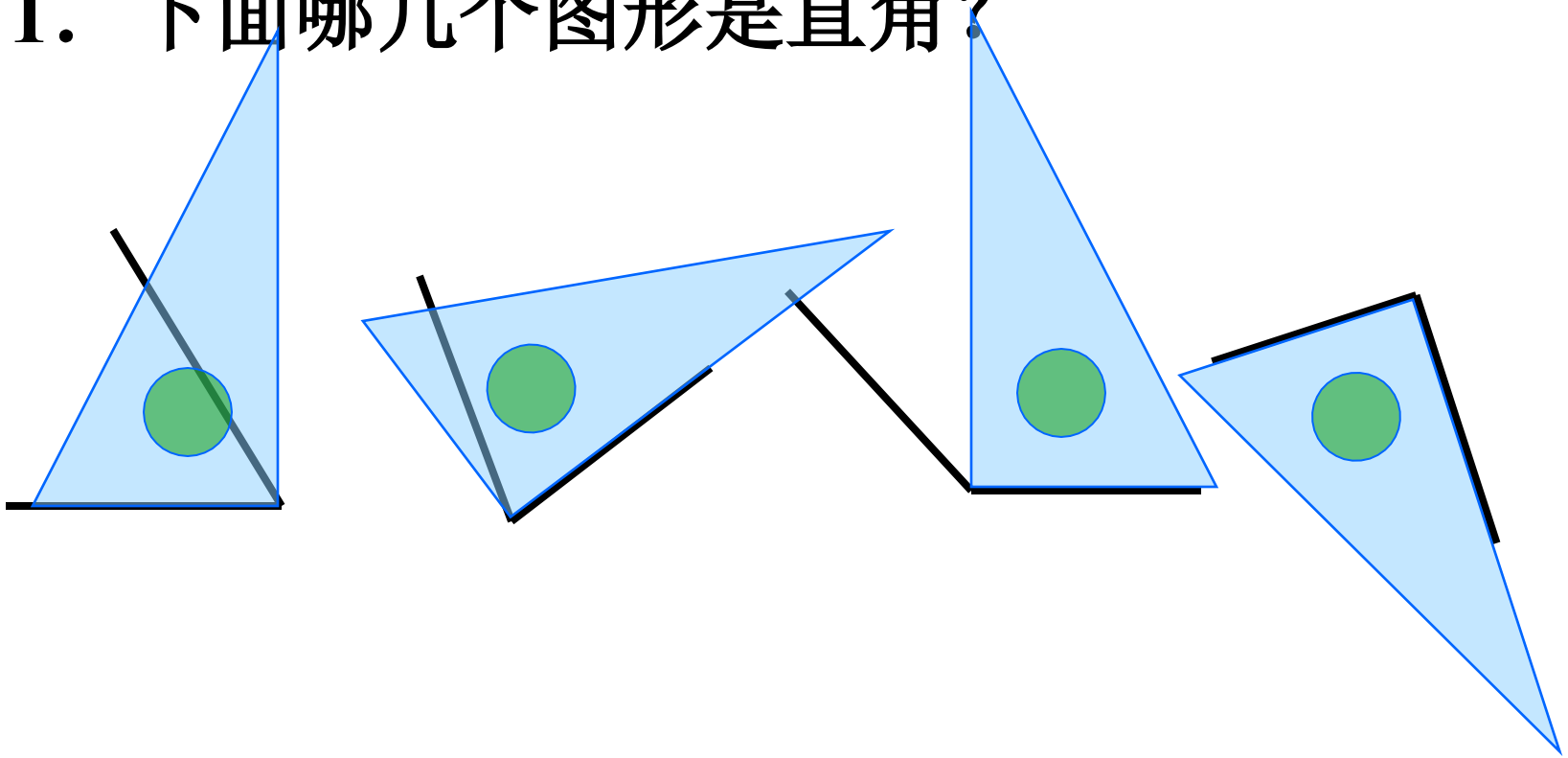

下面哪几个图形是直角？

不是直角　不是直角　不是直角　是直角

想想做做 下面的角，哪些是直角，哪些是锐角，哪些是钝角？

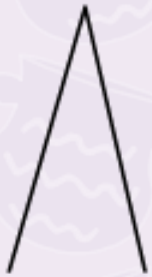

（锐角）

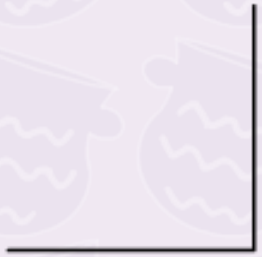

（直角）

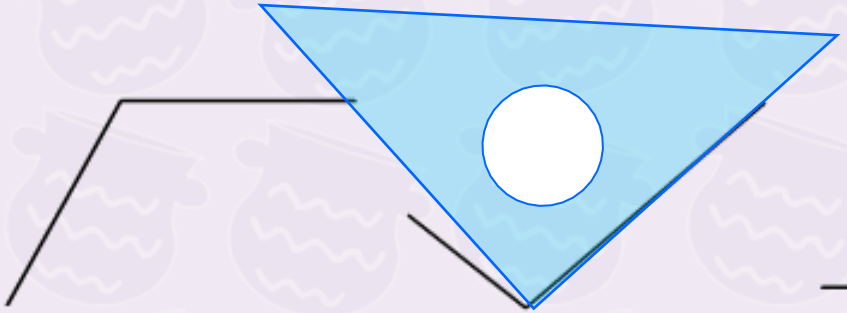

（钝角）（钝角）

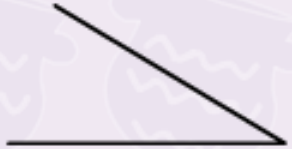

（锐角）

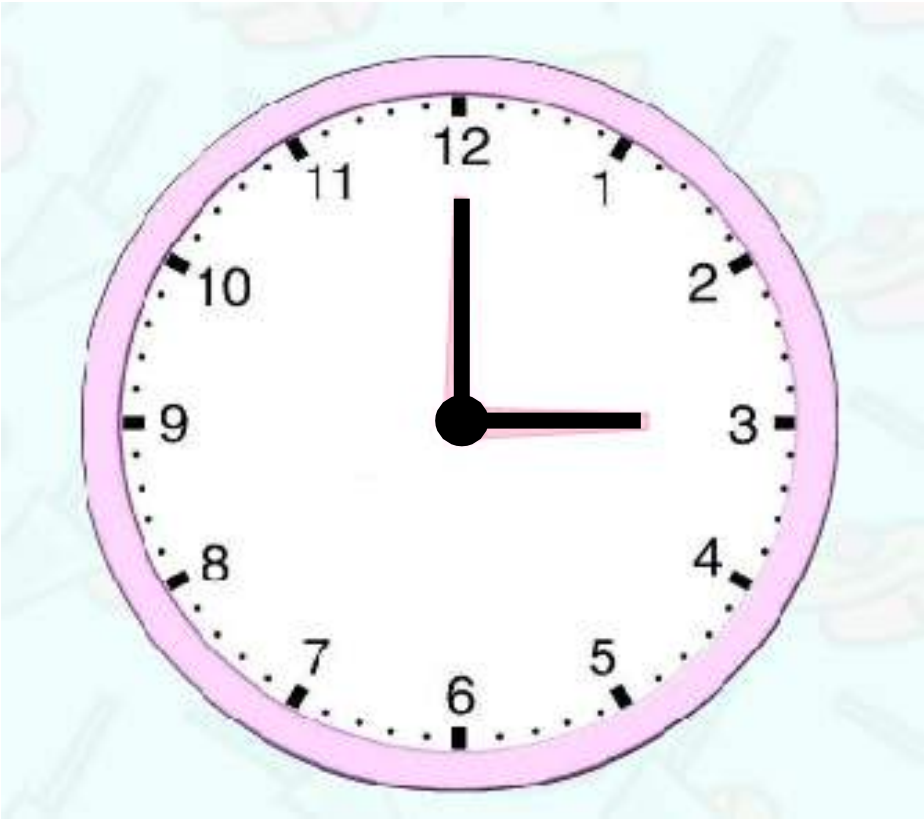
12
1
2
3
4
5
6
7
8
9
10
11

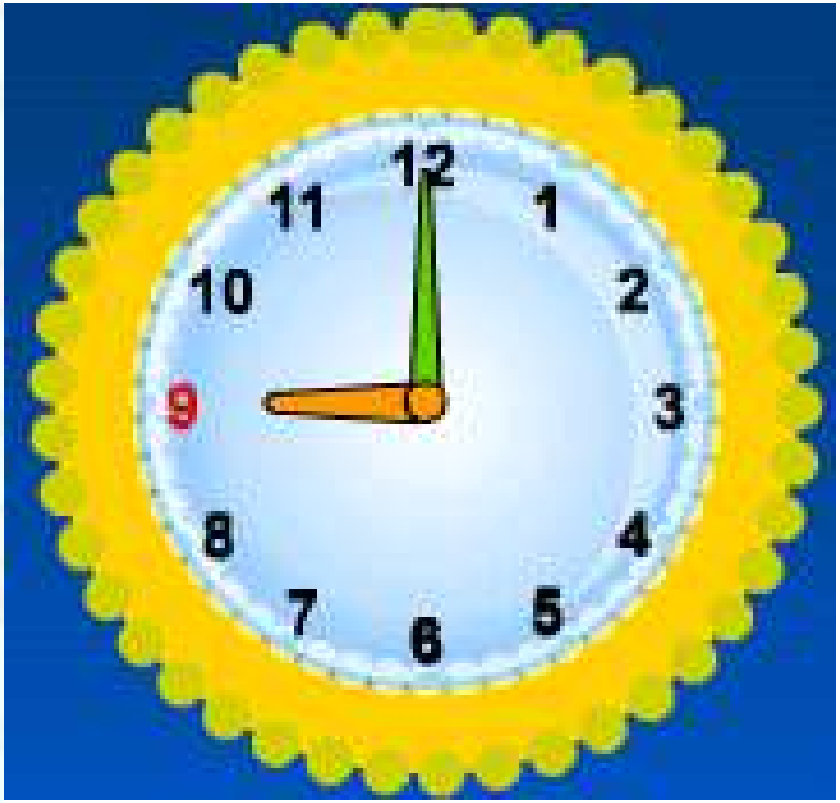
12
1
2
3
4
5
6
7
8
9
10
11

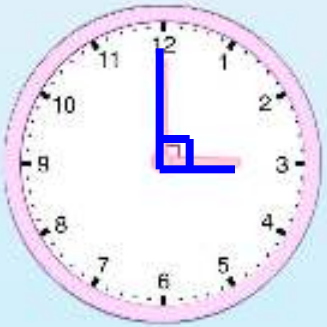

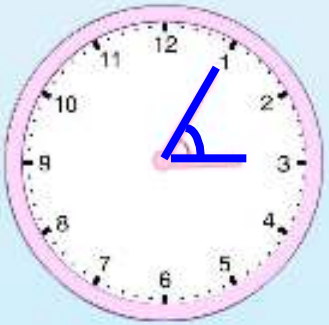

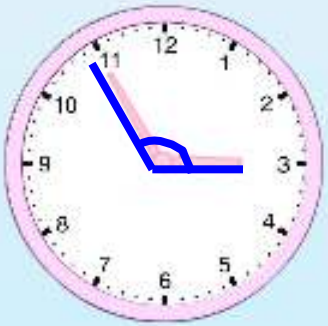

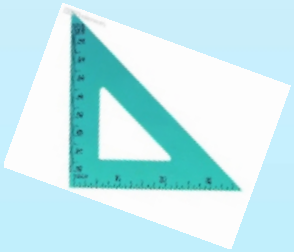

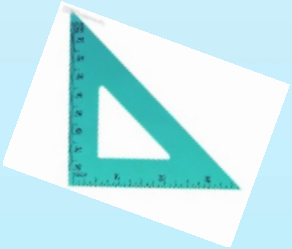

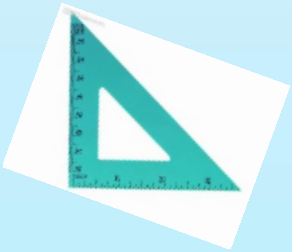

观察下面钟面上时针和分针所组成的角，哪一个是直角，哪一个角比直角大，哪一个角比直角小？

这是直角.

这个角比直角小.

这个角是锐角.

这个角比直角大.

这个角是钝角.

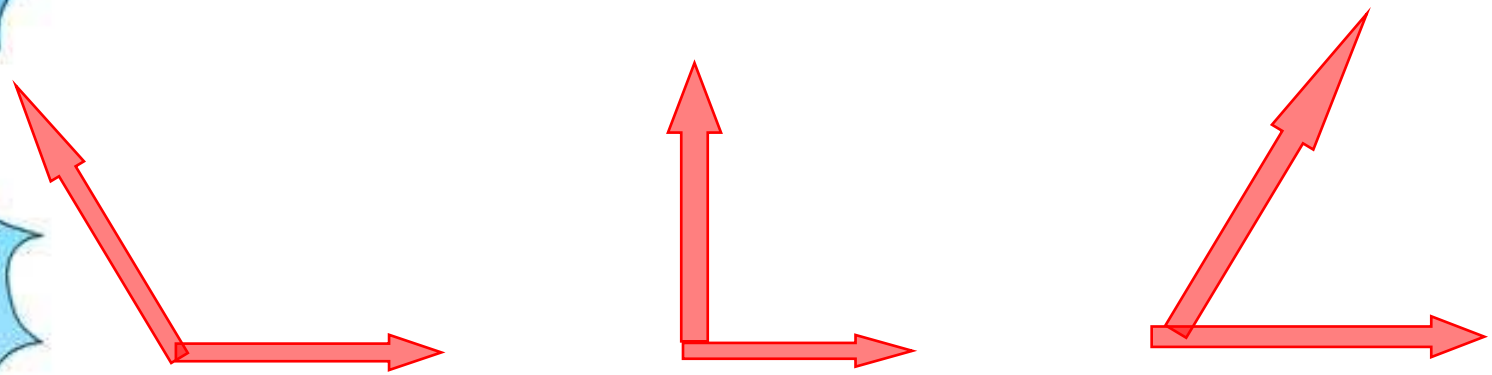

现在你认识锐角和钝角了吗？锐角、钝角与直角有什么关系？

钝角 › 直角 › 锐角

xxjxsj.cn

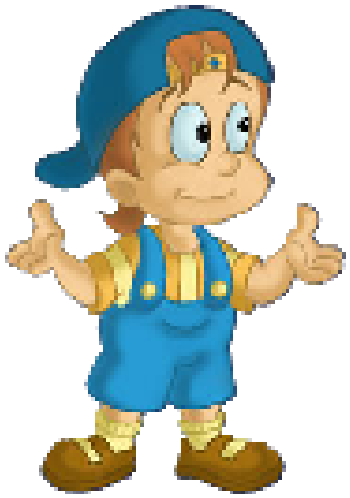

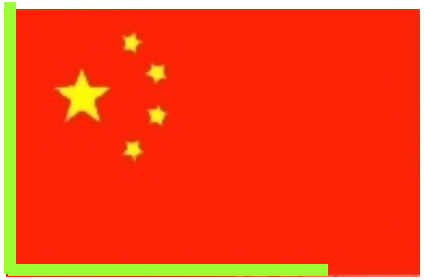

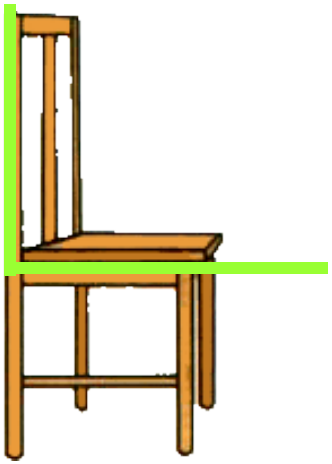

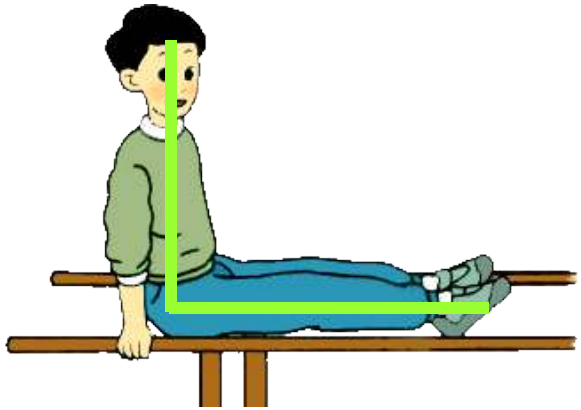

你能在教室里找到更多的直角吗？

以上内容仅为本文档的试下载部分，为可阅读页数的一半内容。如要下载或阅读全文，请访问：https://d.book118.com/038050022030006052