地球和地球仪

人们对地球形状认识的漫长过程

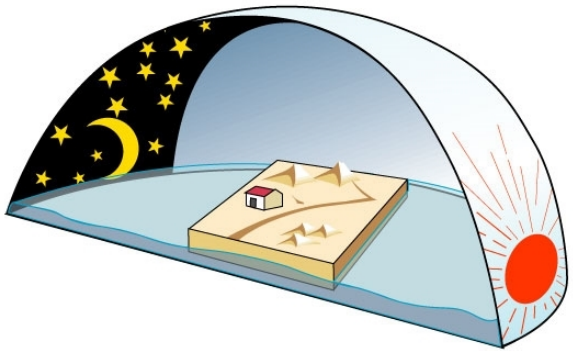

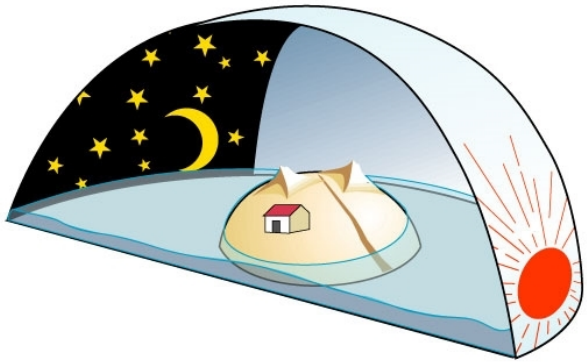

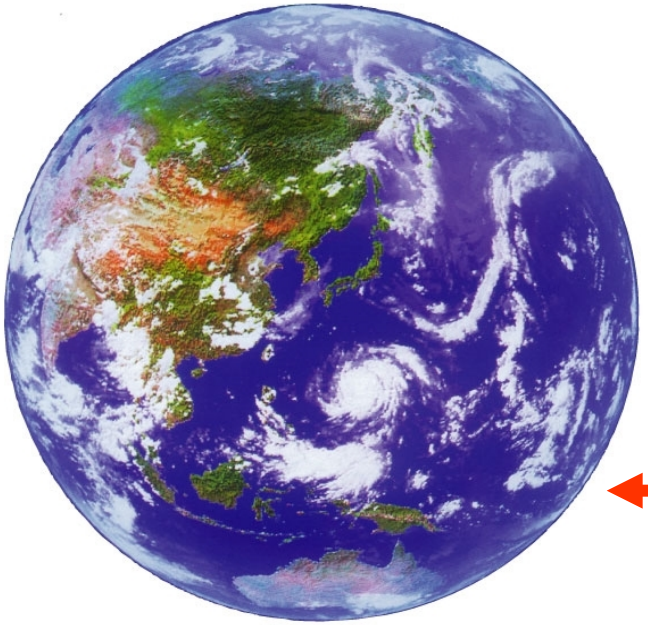

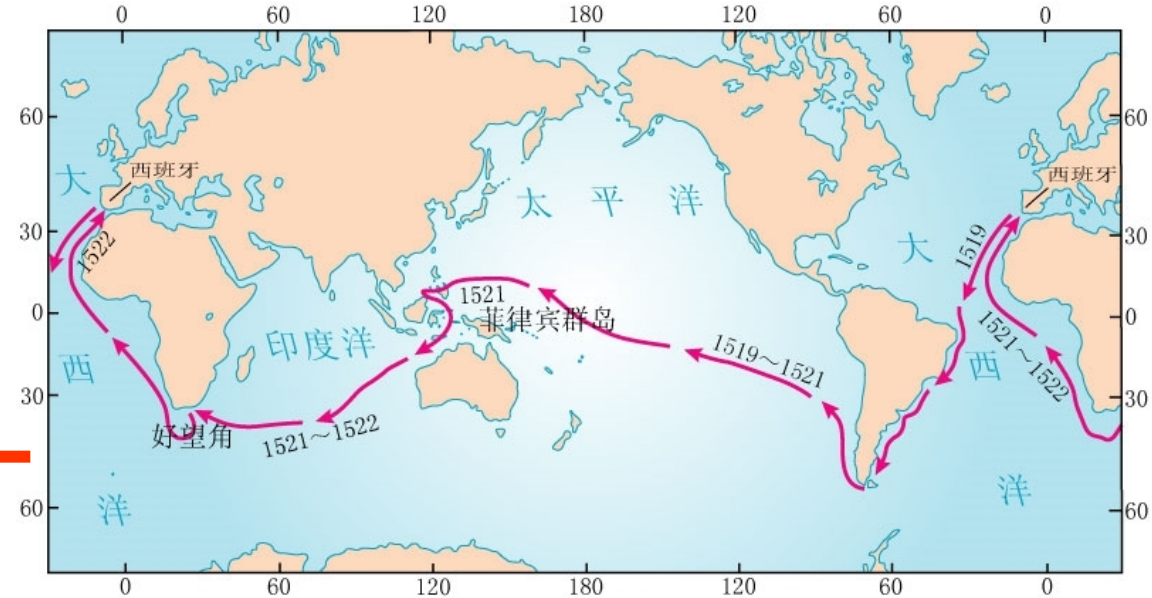

一、地球的形状和大小

1. 地球的形状

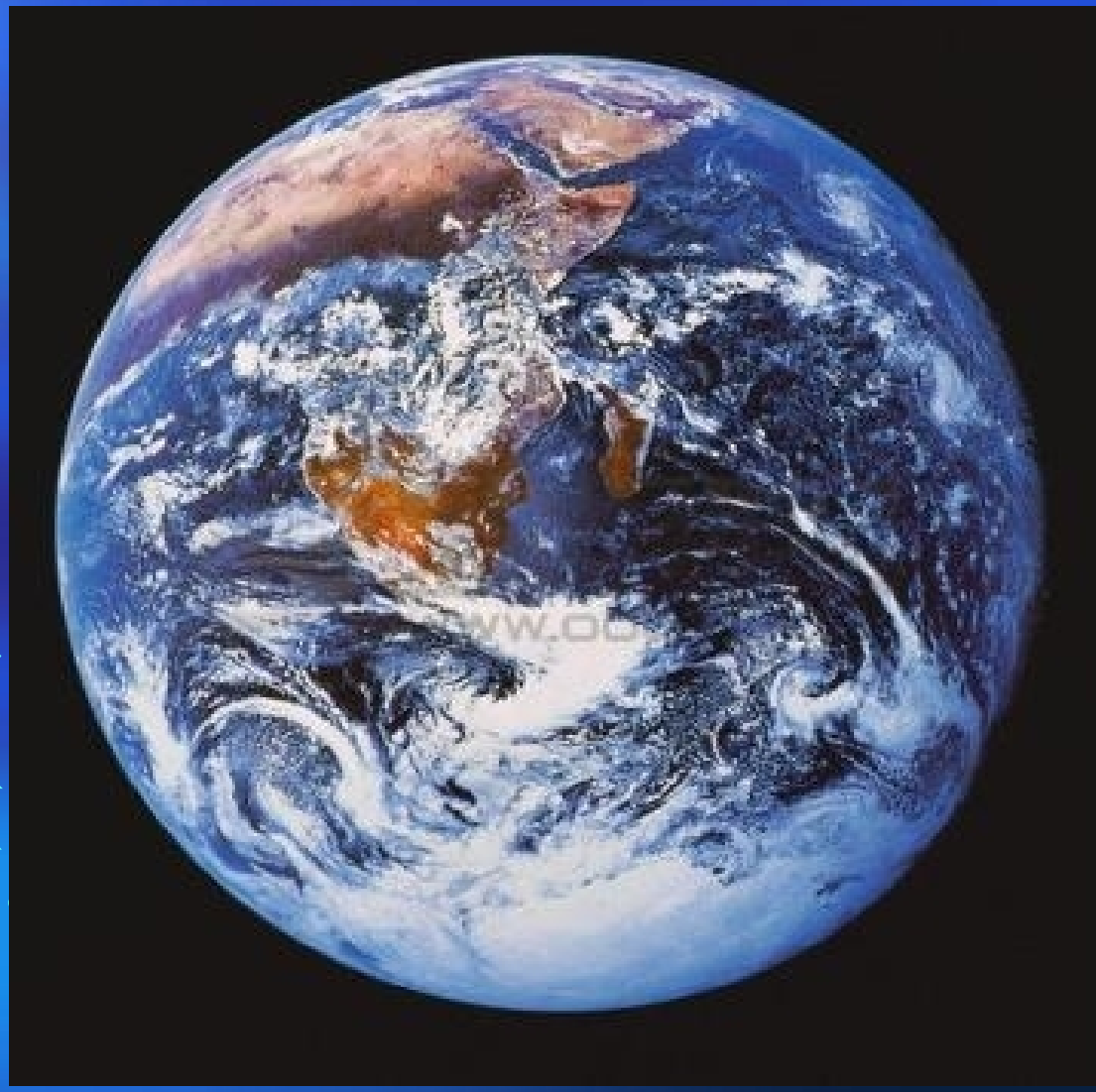

观察右图，地球是什么形状的？

地球是两极稍扁赤道略鼓，不规则的椭球体。且南北半球不对称

讨论：生活中与地球形状相关的地理现象

1. 海边看到帆船的情况

总是先看到桅杆，再看见船身，而目送离岸的船总是船身先消失，桅杆后消失。

2.

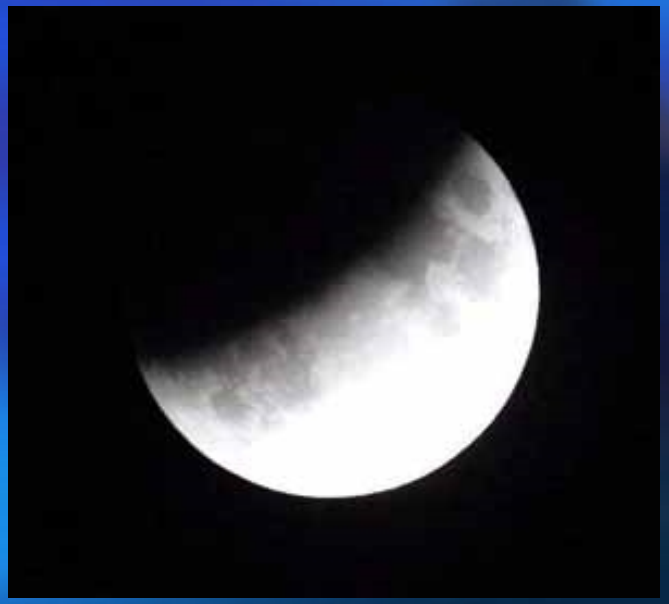

发生月偏食的原因

发生月偏食时，地球挡住一部分日光，使地球的影子投射在月面上，是我们看见了地球的球体模型。

地球的大小

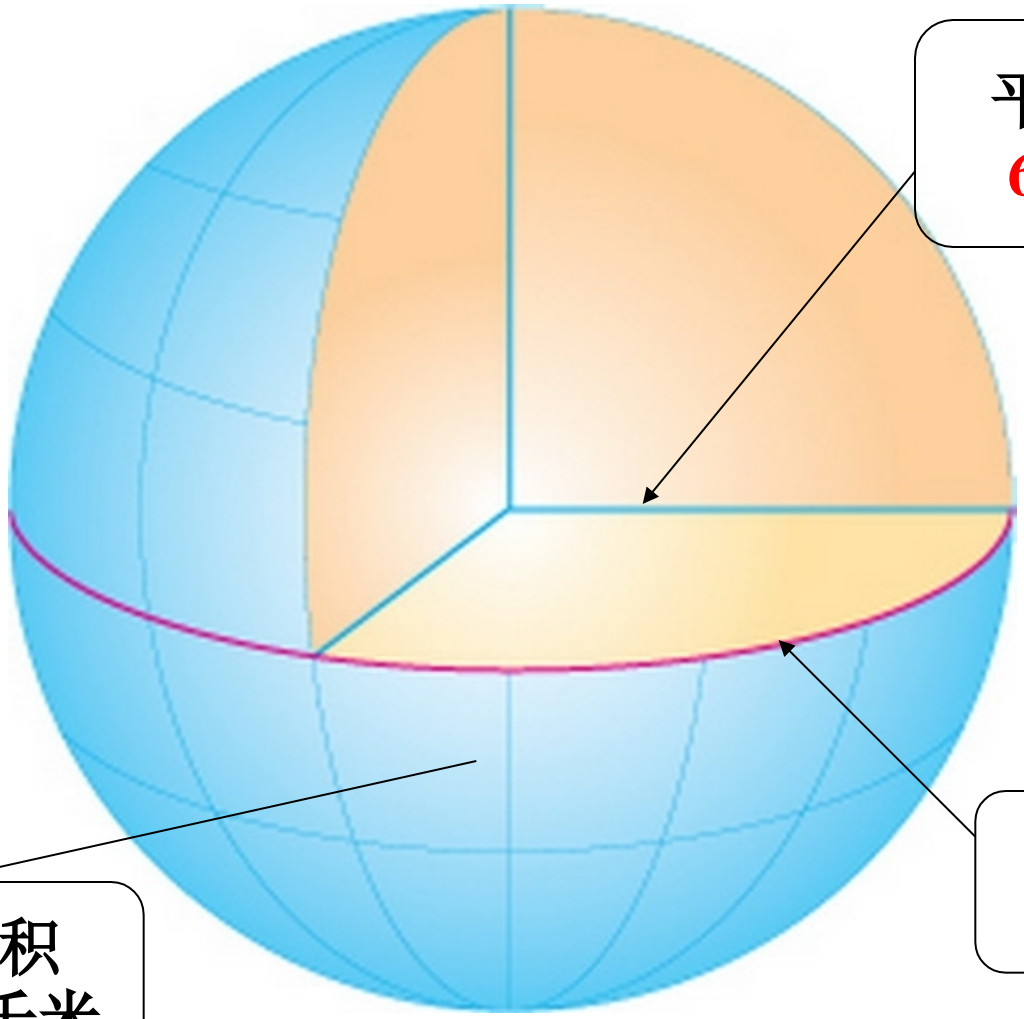

平均半径
6371千米

最大周长
约4万千米

地球表面积
5.1亿平方千米

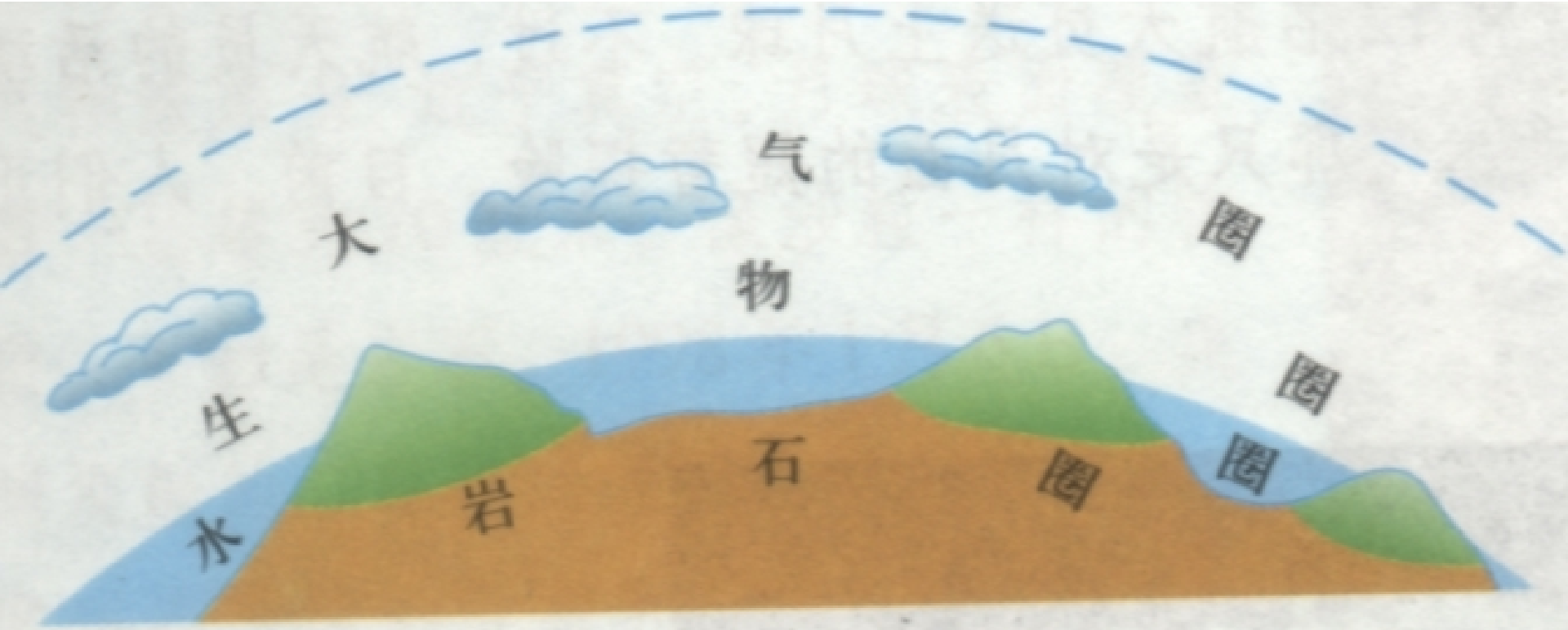

图 1.28　地球外部圈层示意

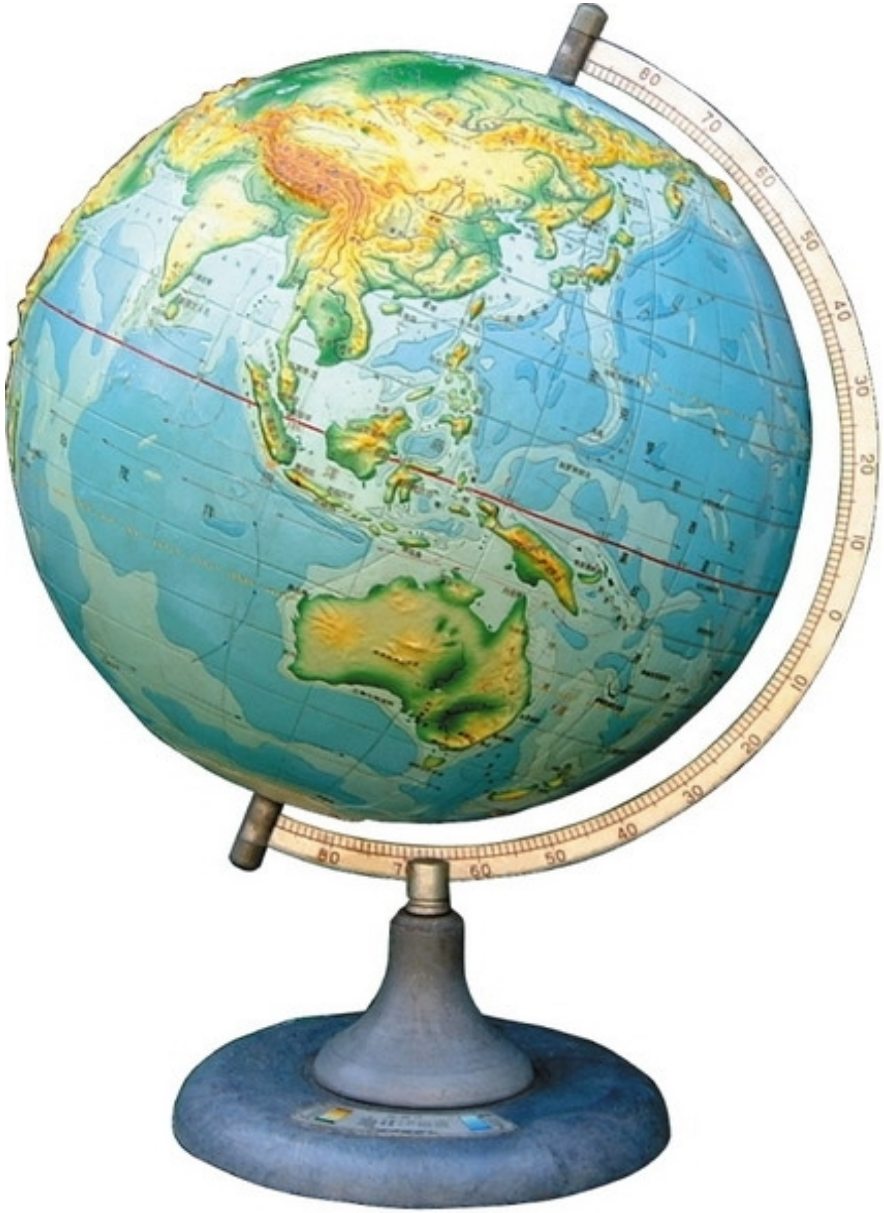

地球的模型——

地球仪

找一找两者之间的差别

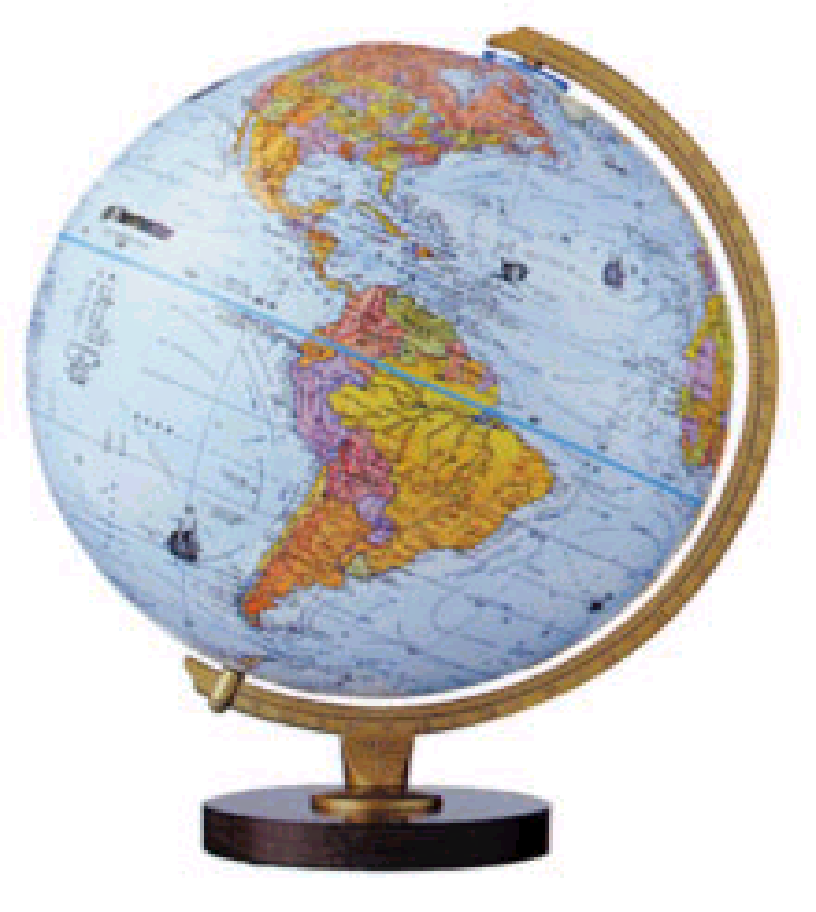

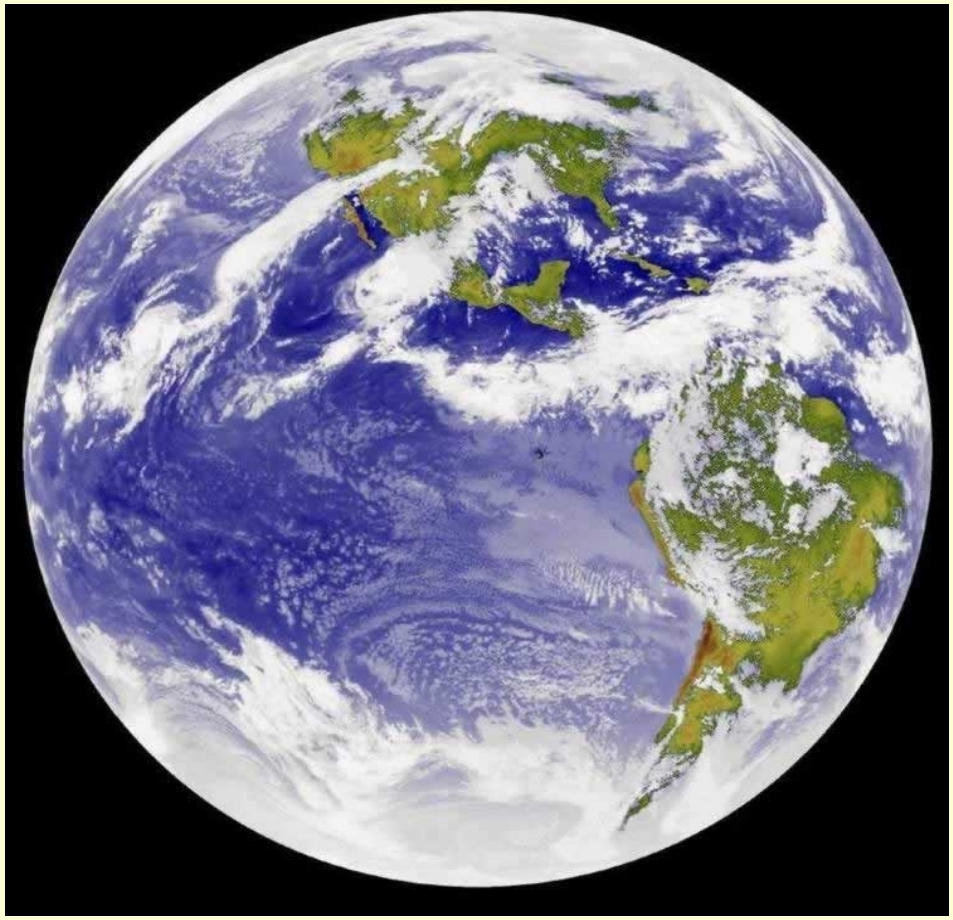

想一想他们的异同点

1、地球仪是地球缩小的模型。

2、在地球仪上，人们用不同的颜色、符号和文字来表示陆地、海洋、山脉、河湖、国家和城市等地理事物的位置、形状及名称等。

3、球仪上有一些在地球上实际并不存在的地 理事物，例如，用于确定地理事物的方向、位置的经纬网和经纬度等。

4、地球仪上还有一个能使地球模型转动的地 轴，而这个地轴在地球上却没有。

经线和纬线

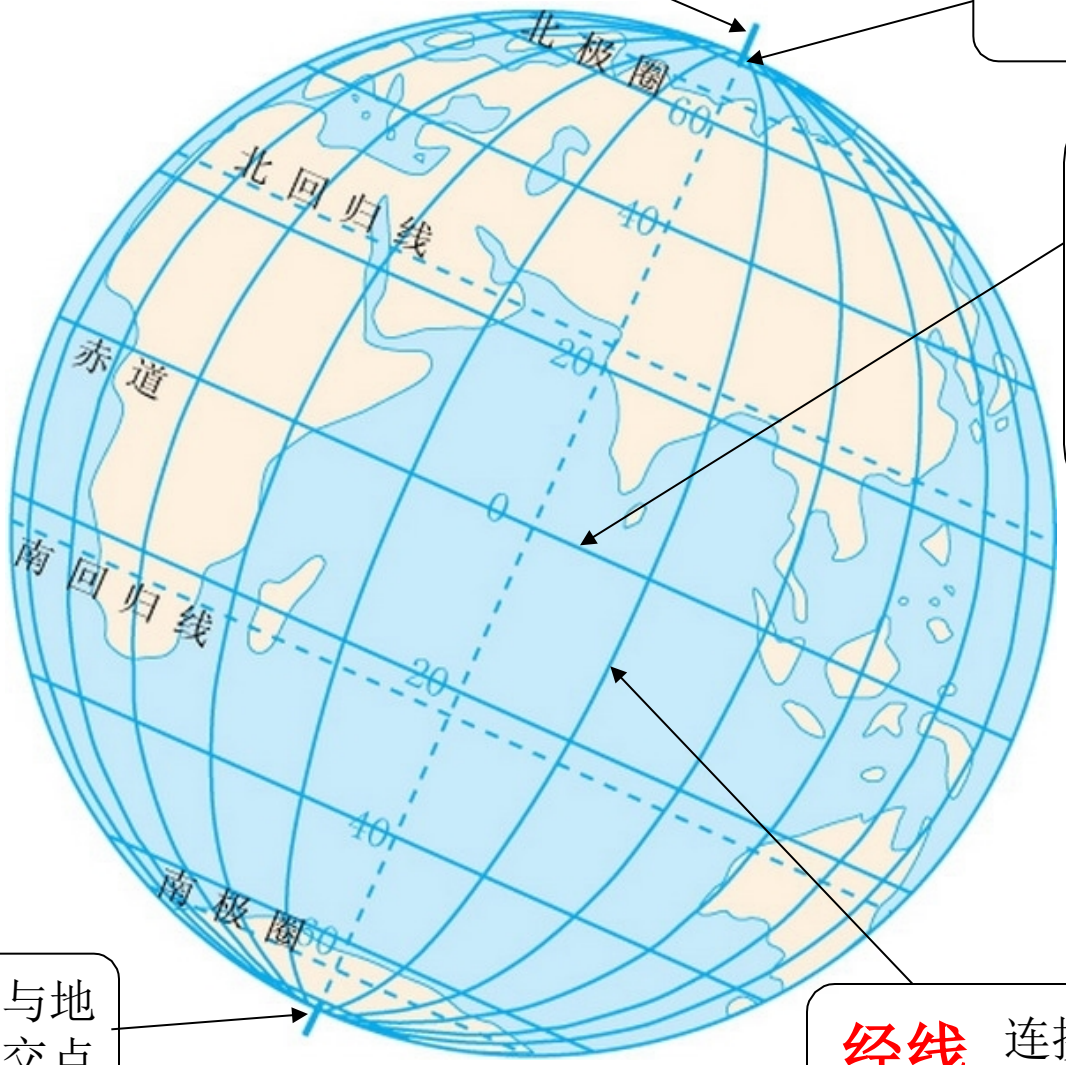

地轴 地球的自转轴。

北极 地轴北段与地球表面的交点。

纬线 与地轴垂直并且环绕地球一周的圆圈。

赤道是最大的纬线圈。

南极 地轴南段与地球表面的交点。

经线 连接南北两极并且与纬线垂直相交的半圆。

地球仪上的经线

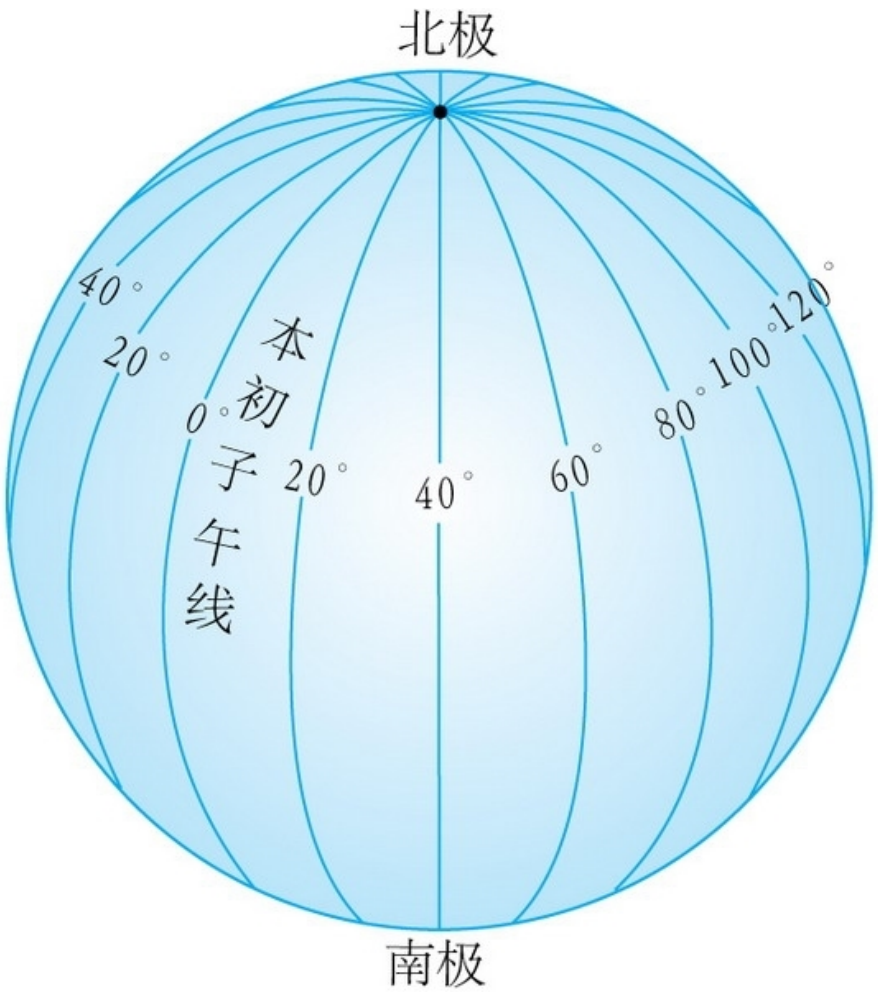

思考下列问题:

1 经线是什么形状?

2 经线指示什么方向?

3 经线长度的分布有什么特点?

经线：　连接南北两极的线.

特点：①半圆圈.相对应的两条经线把地球平分为两个半球.

②所有经线等长.

③指示南北方向.

经线与经度

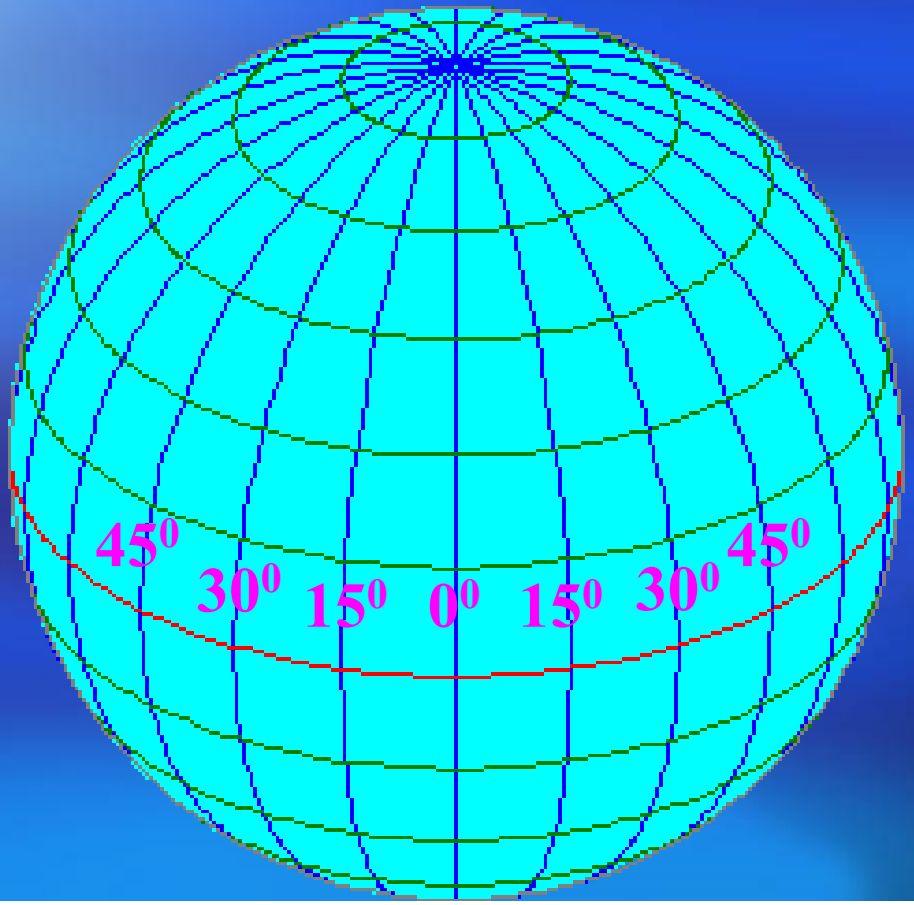

（西经）180^0 （东经）

西经 W

东经 E

从0°经线往西180°为西经，从0°经线往东180°为东经。西经20°、东经160°经线把地球分为东、西两半球

地球仪上的纬线

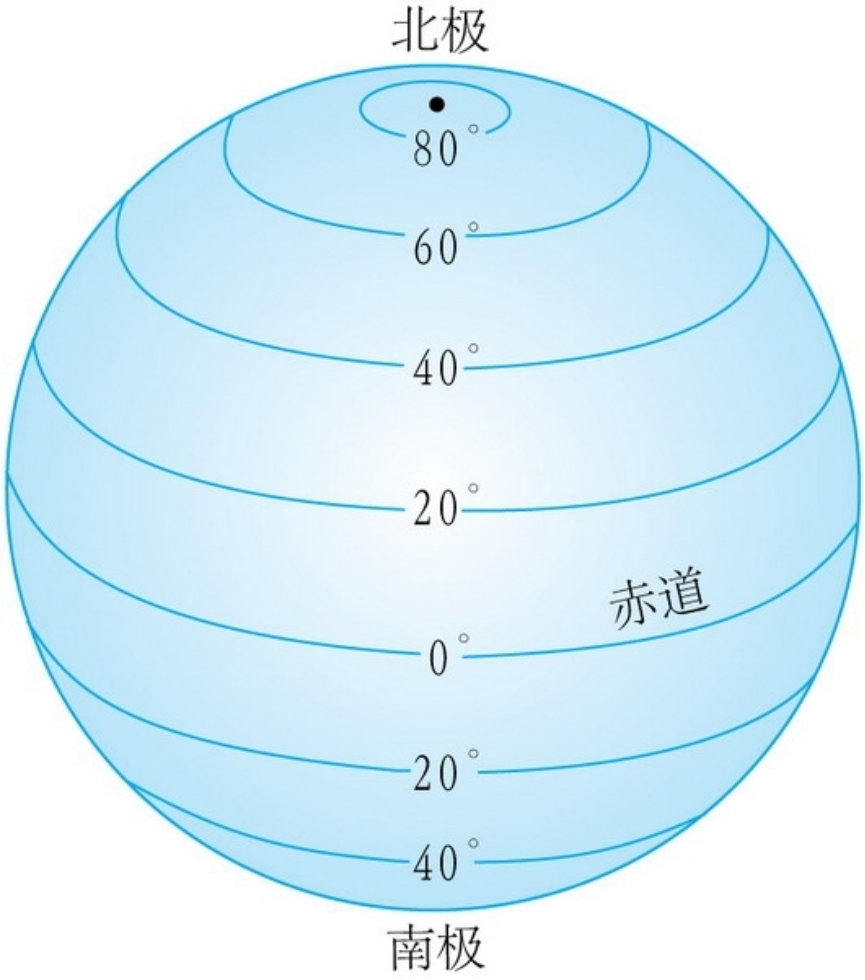

思考下列问题：

1 纬线是什么形状的?

2 各纬线长度的变化有什么规律?

3 找出最长的一条纬线,这条纬线把地球分为哪两半球?

4 纬线指示什么方向?

纬线：与赤道平行的圆圈.

特点：①除极点外都是圆圈.

②长度不等.

③指示东西方向.

④最大的纬线圈是赤道

纬线与纬度

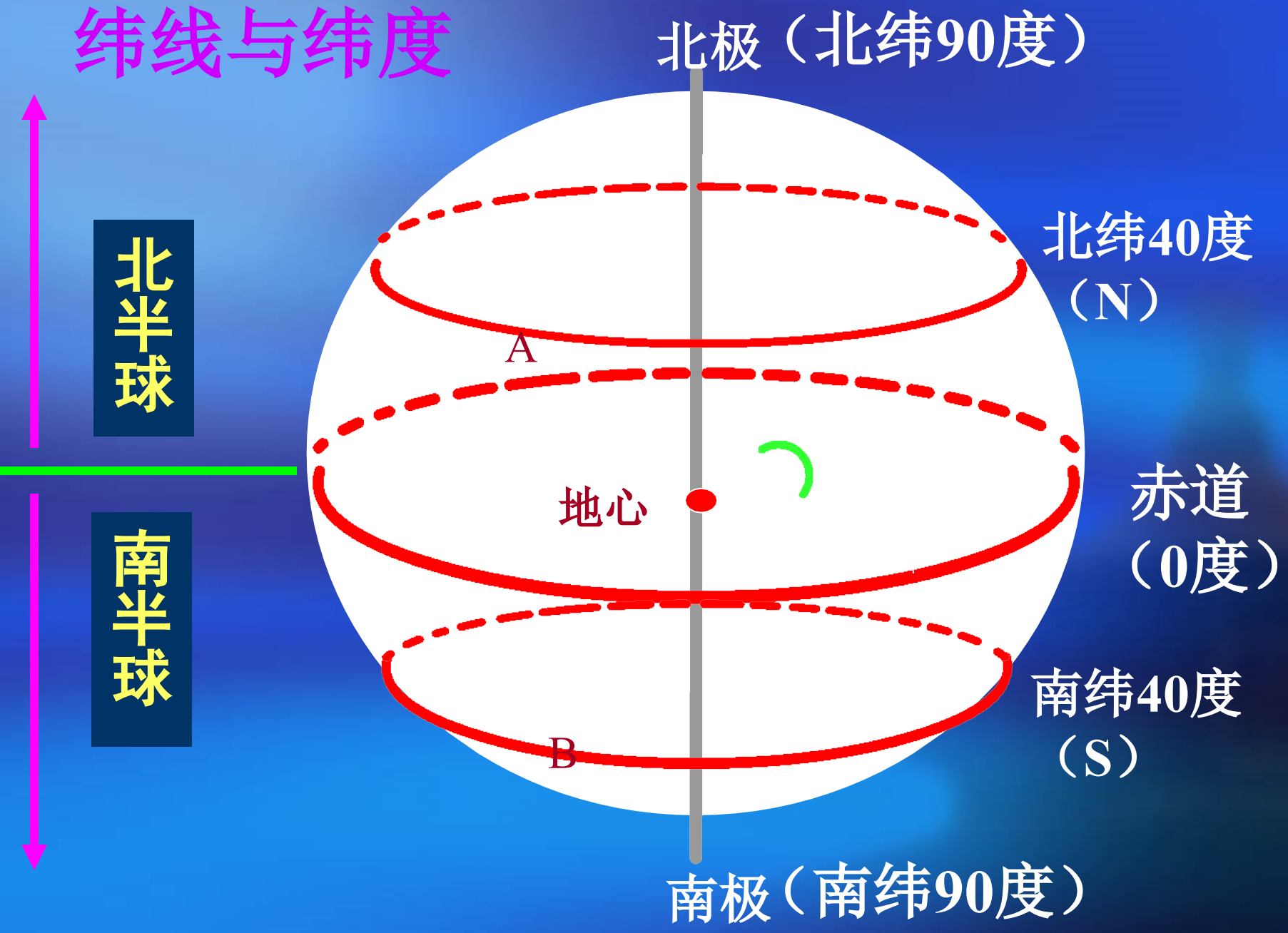

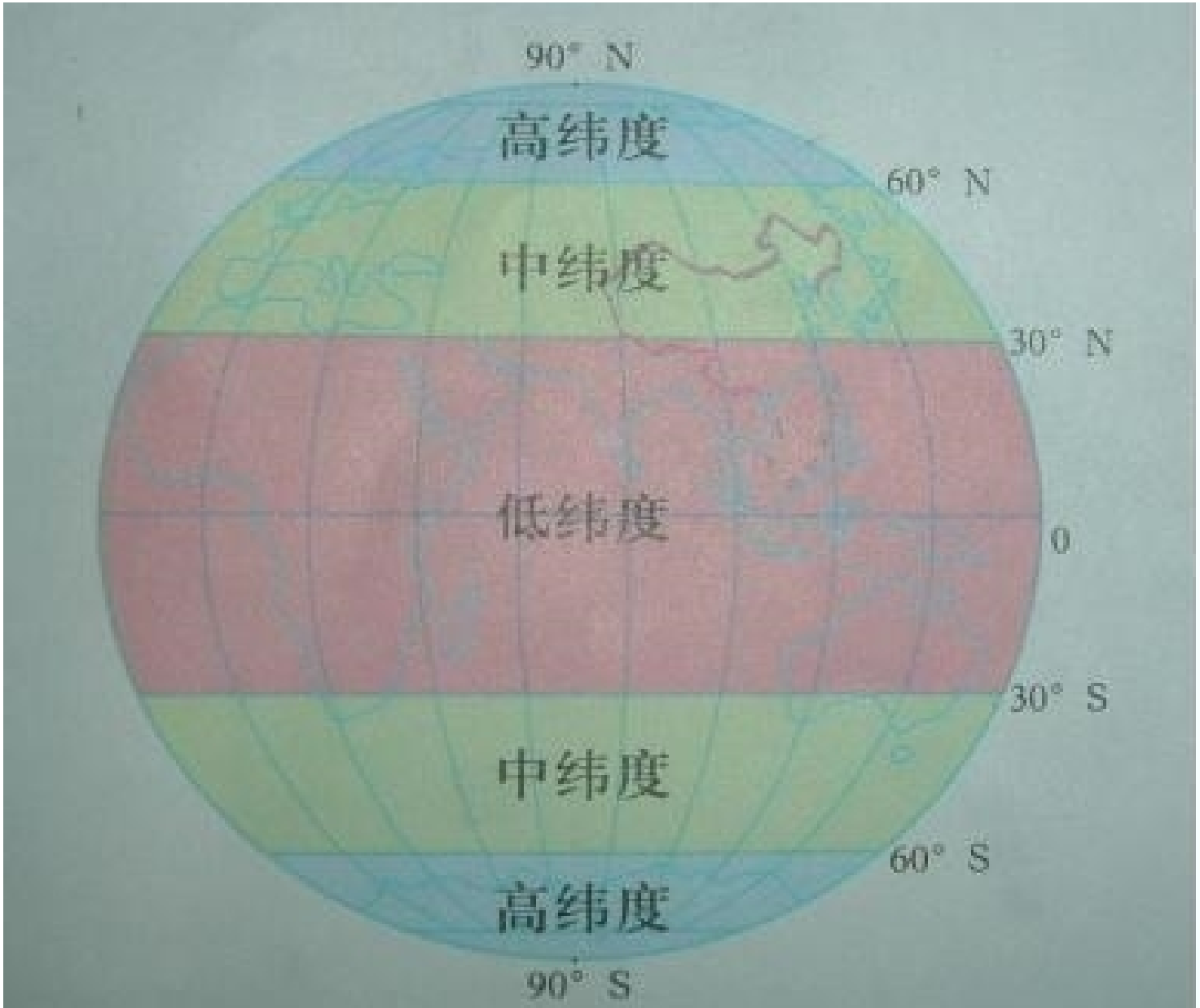

高、中、低纬的划分

以上内容仅为本文档的试下载部分，为可阅读页数的一半内容。如要下载或阅读全文，请访问：https://d.book118.com/166122101031010123