猜数游戏（第七课时）

年　　级：一年级　　学　科：小学数学（北师大版）

猜一猜， 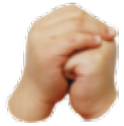 一共有多少颗●？

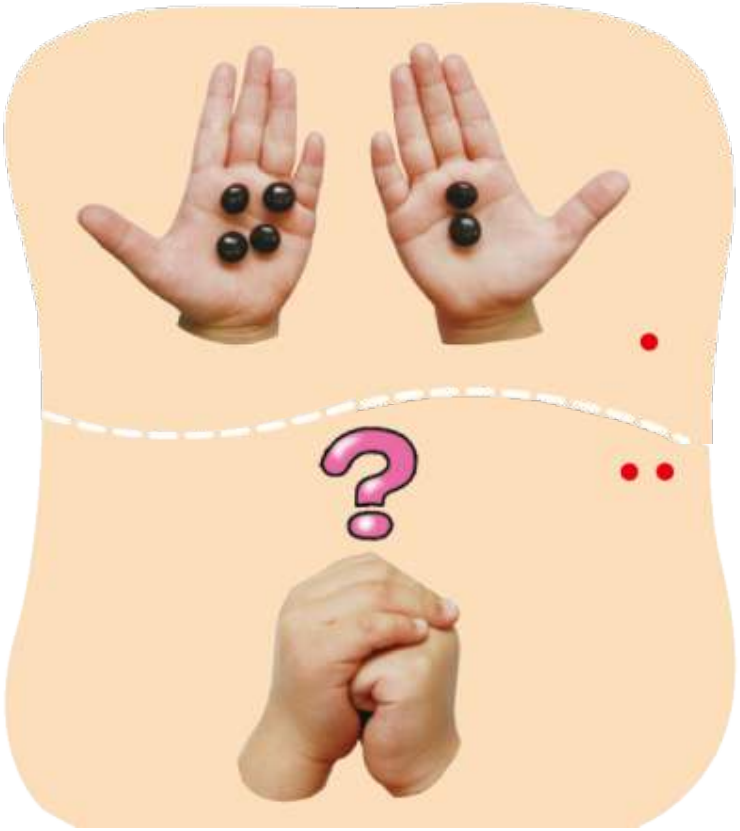

猜一猜， 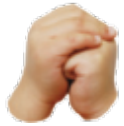 一共有多少颗●？

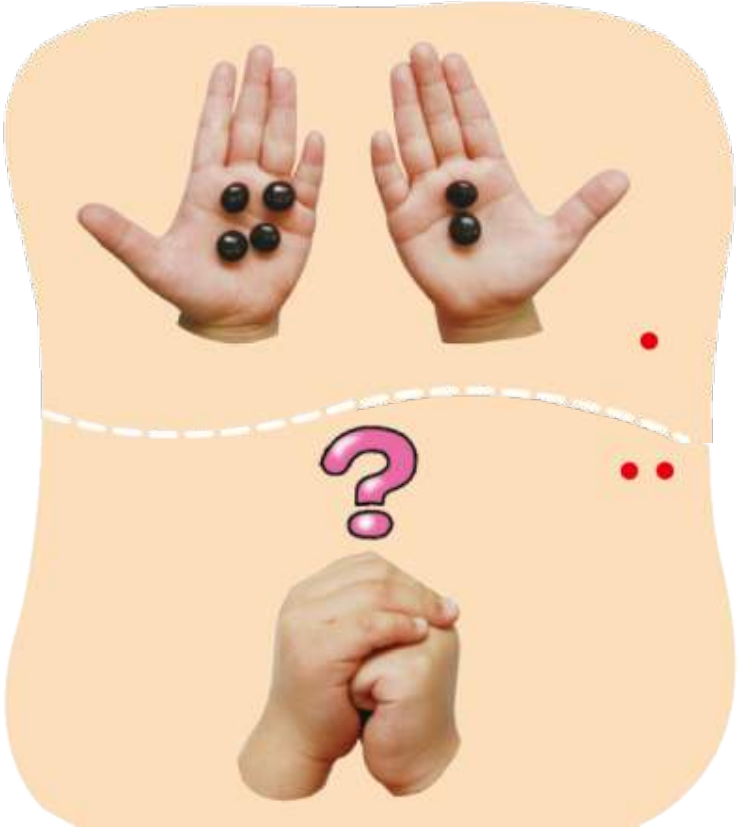

左手有4颗棋子，

右手有2颗棋子，

一共有多少颗棋子？

4 ＋ 2 ＝ 6

猜一猜， 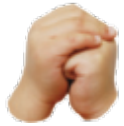 一共有多少颗●？

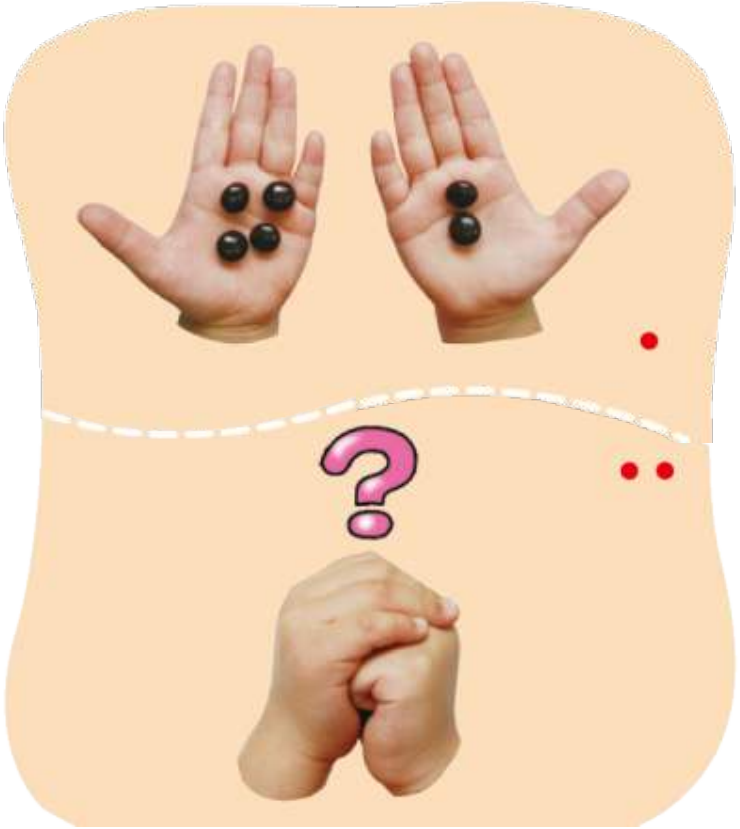

左手有4颗棋子，

右手有2颗棋子，

一共有多少颗棋子？

$$4 + 2 = 6$$

猜一猜， 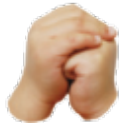 一共有多少颗•？

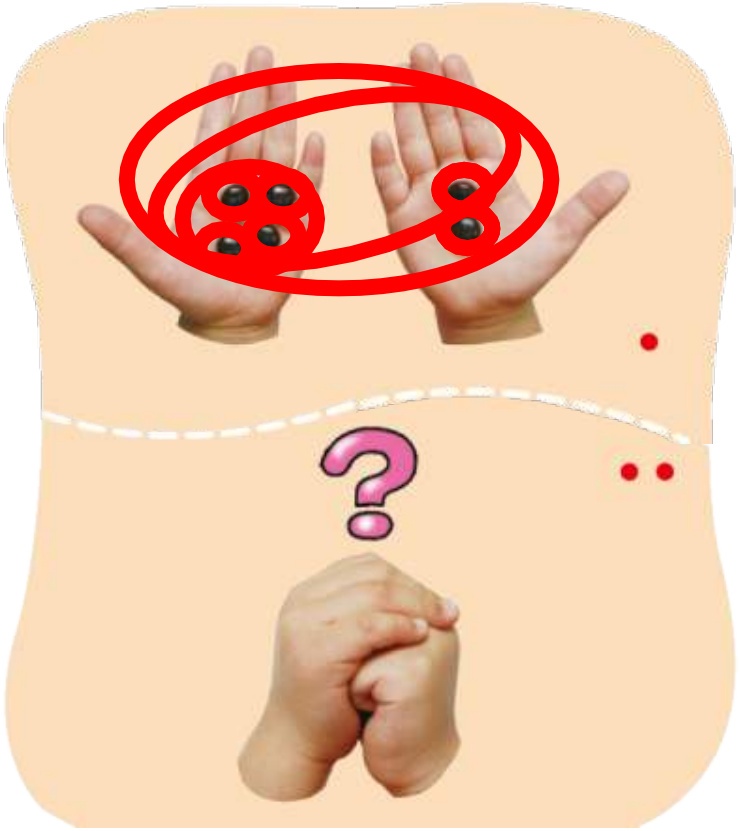

猜一猜， 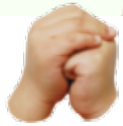 有多少个 ●？

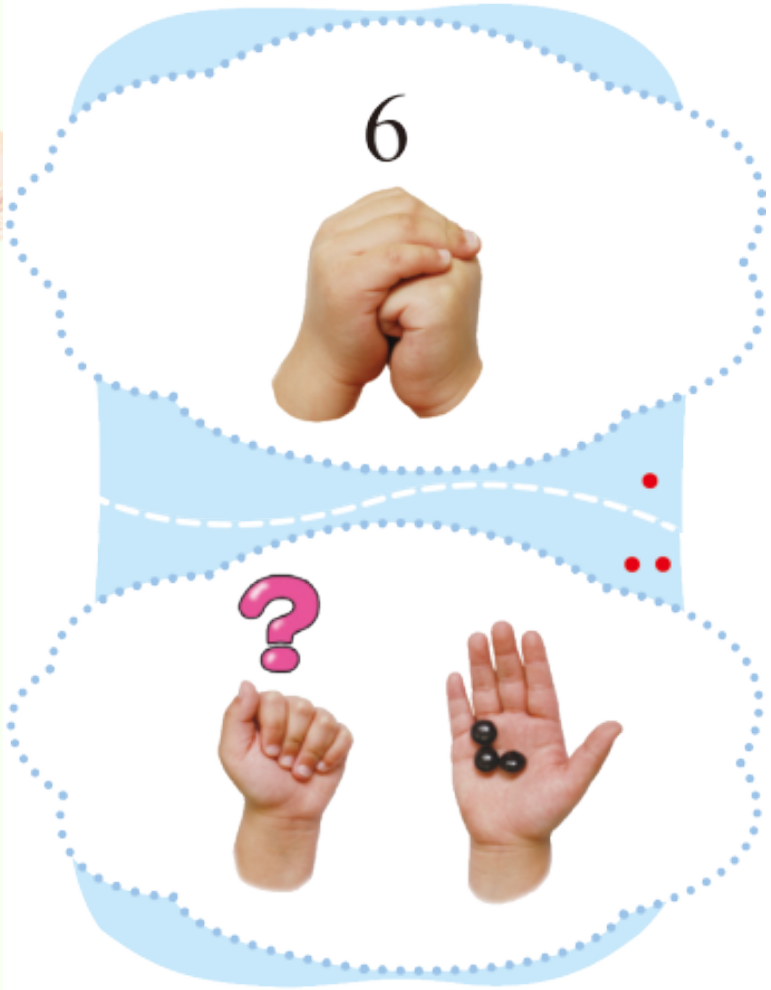

一共有6颗棋子，

右手有3颗棋子，

左手有多少颗棋子？

□ — □ = □

猜一猜， 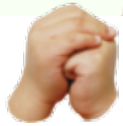 有多少个 ●？

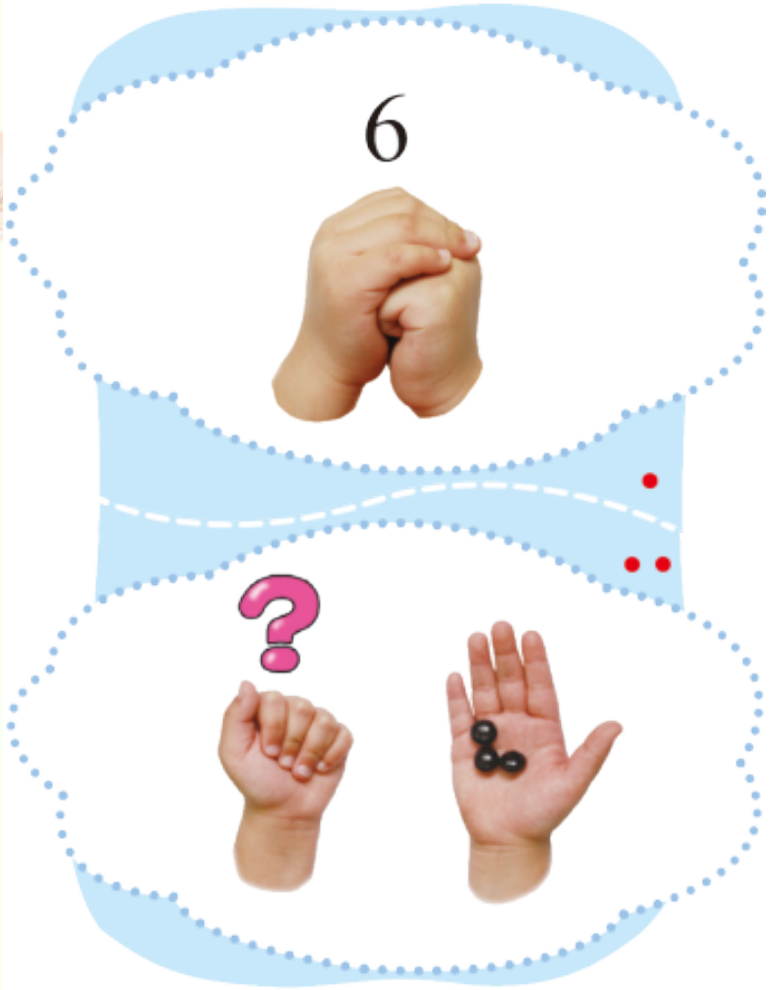

$$6 - 3 = 3$$

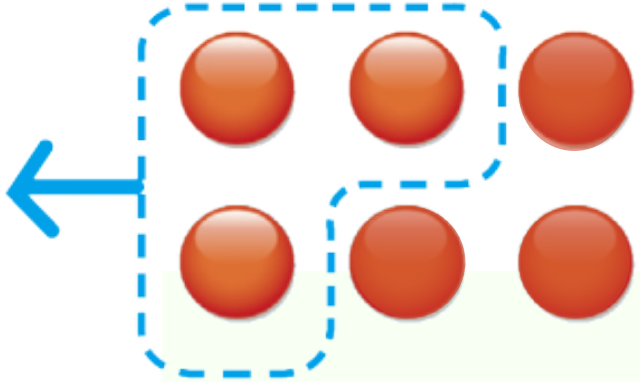

摆一摆

猜一猜， 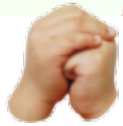 有多少个 ●？

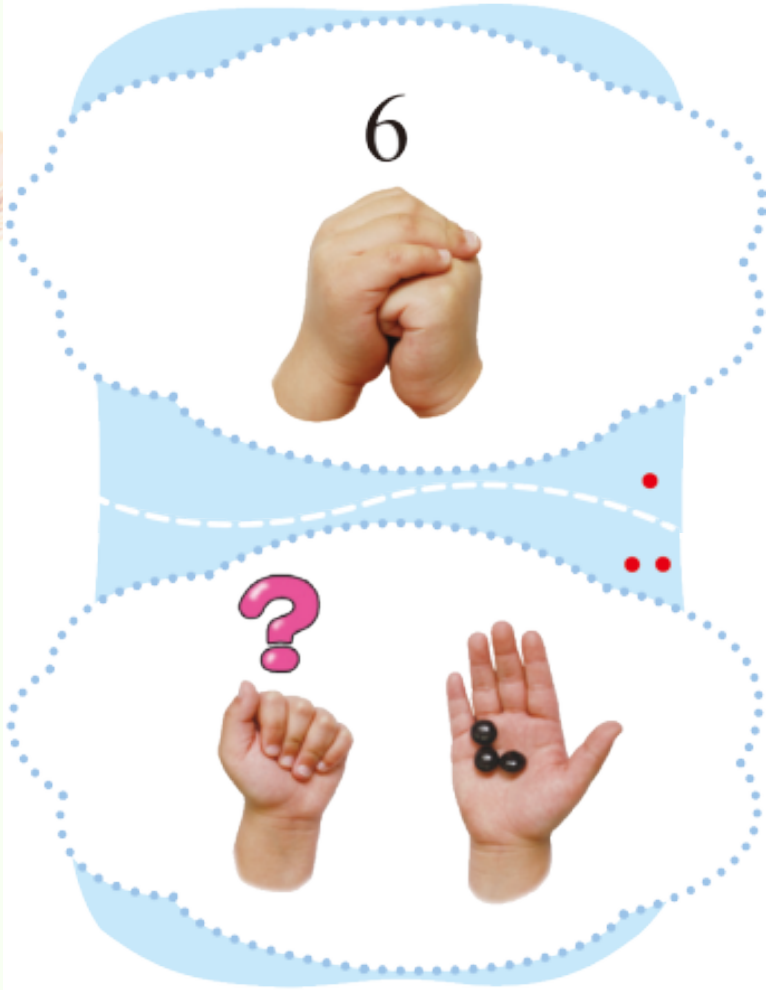

$$6 - 3 = 3$$

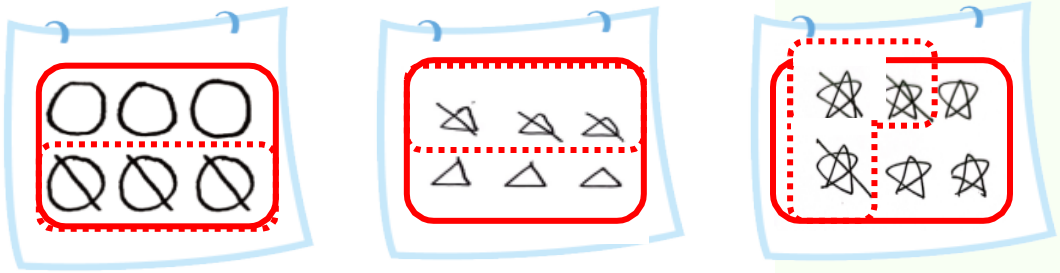

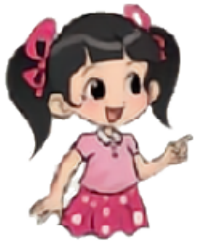

画一画

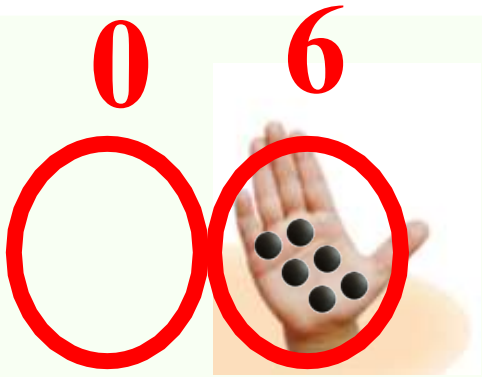

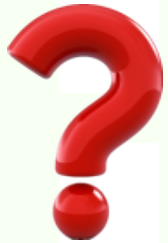

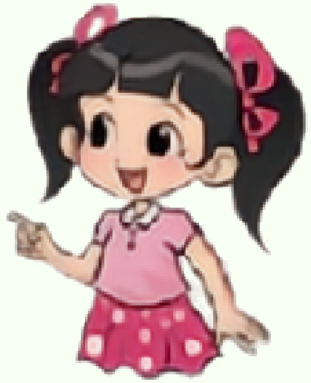

分一分，填一填

0　6

分一分，填一填

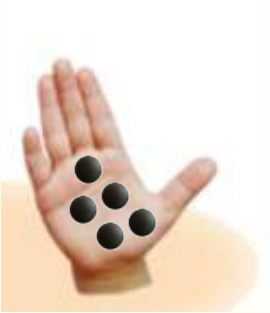

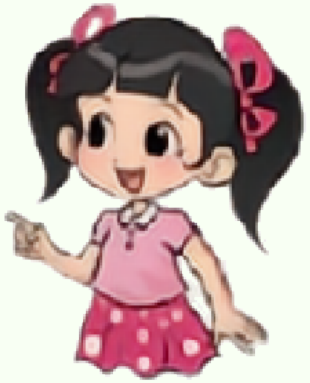

分一分，填一填

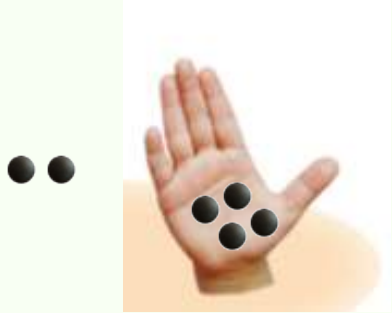

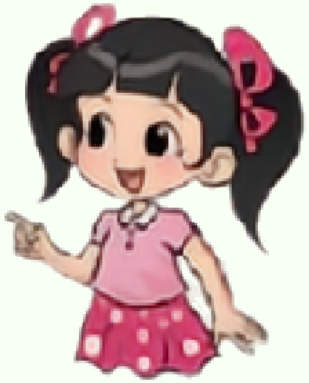

以上内容仅为本文档的试下载部分，为可阅读页数的一半内容。如要下载或阅读全文，请访问：
https://d.book118.com/596124135033010141