青岛版五四制二年级上册　第三单元　信息窗3

8的乘法口诀及应用

回顾旧知

同学们我们学习了1—7的乘法口诀
试试看，你能把下面的表填完整吗？

一一得一						
一二得二	二二得四					
一三得三	二三得六	三三得九				
一四得四	二四得八	三四十二	四四十六			
一五得五	二五一十	三五十五	四五二十	五五二十五		
一六得六	二六十二	三六十八	四六二十四	五六三十	六六三十六	
一七得七	二七十四	三七二十一	四七二十八	五七三十五	六七四十二	七七四十九

口算下面个题，并说出用哪一句口诀。

4×6= 24　　5×5= 25　　6×7= 42

四六二十四　　五五二十五　　六七四十二

2×7= 14　　4×5= 20　　3×6= 18

二七十四　　四五二十　　三六十八

同学们你参加过运动会吗？

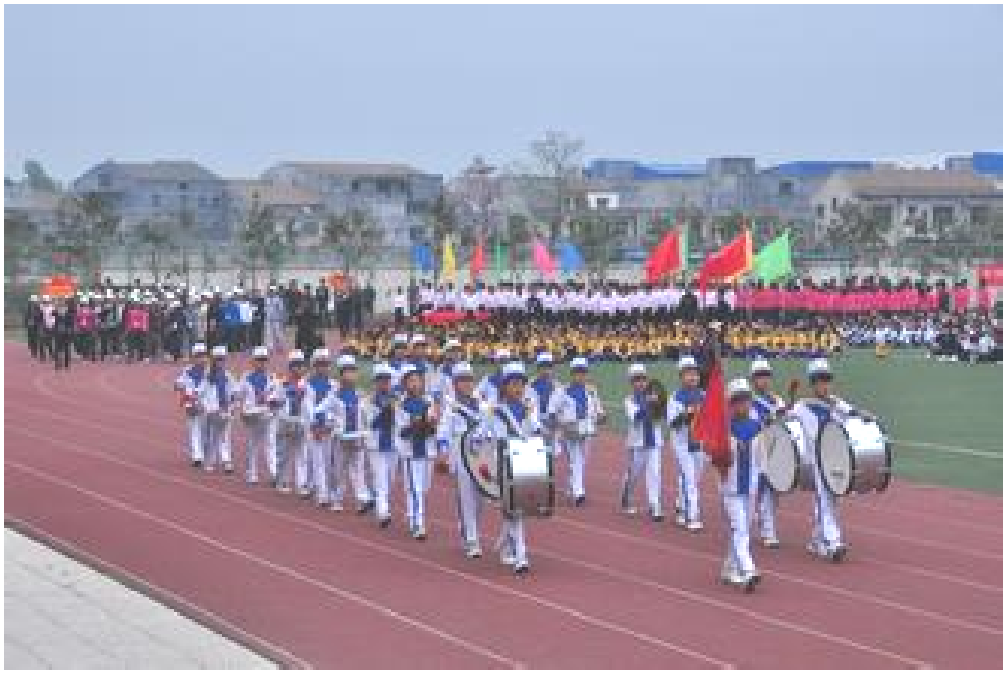

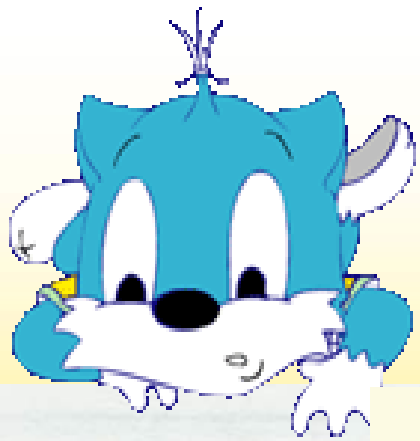

猜一猜

军乐队会有多少人？

探究新知

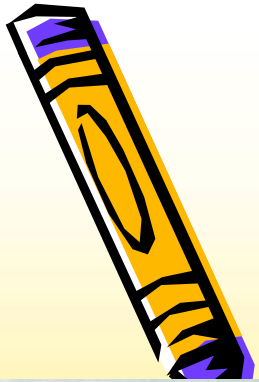

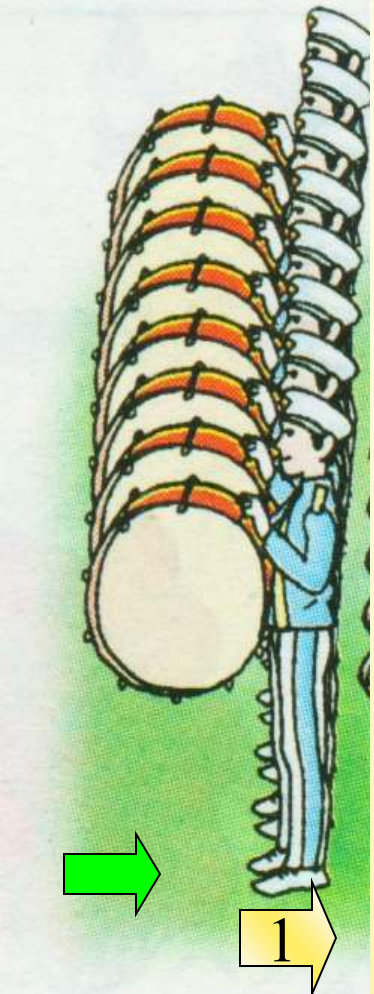

1列军乐队有多少人？

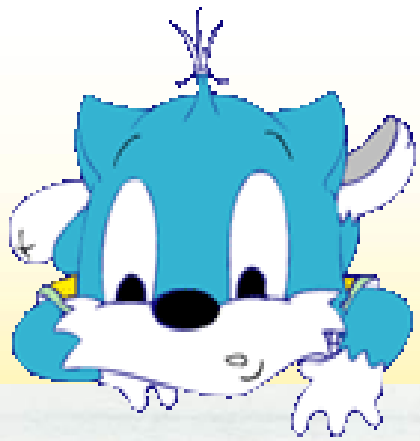

1个8

探究新知

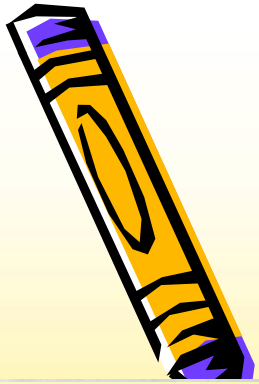

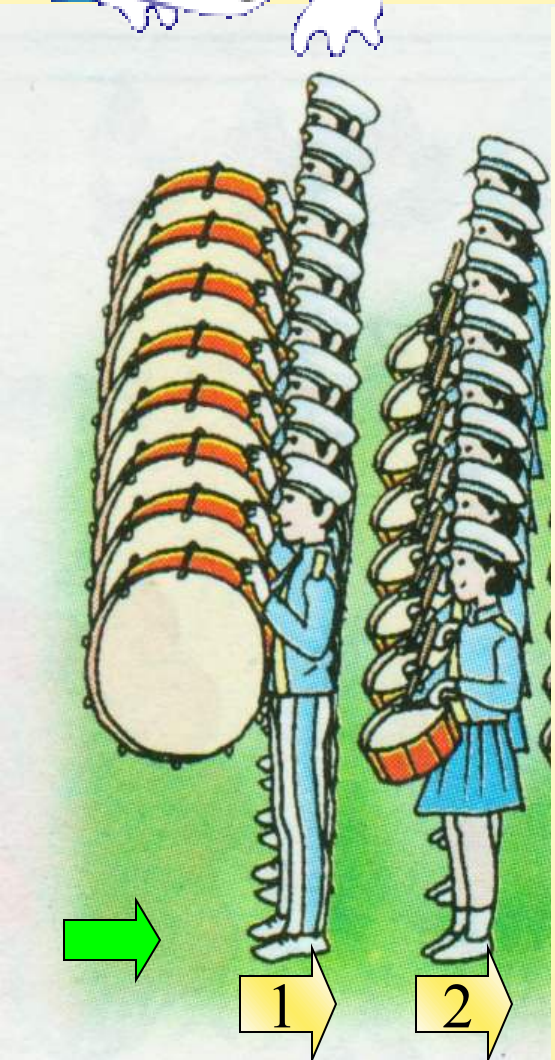

2列军乐队有多少人？

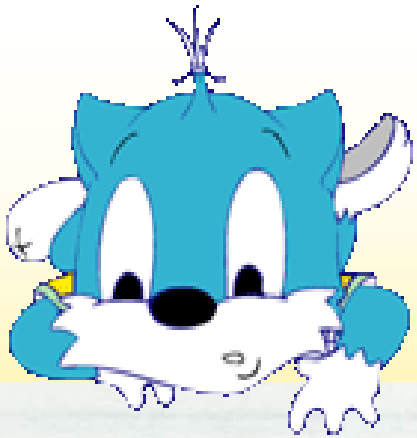

2个8　　8+8= 16

探究新知

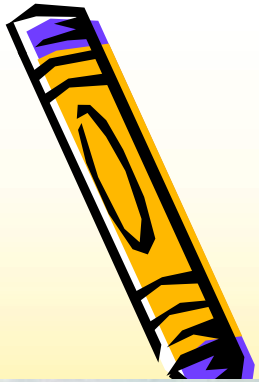

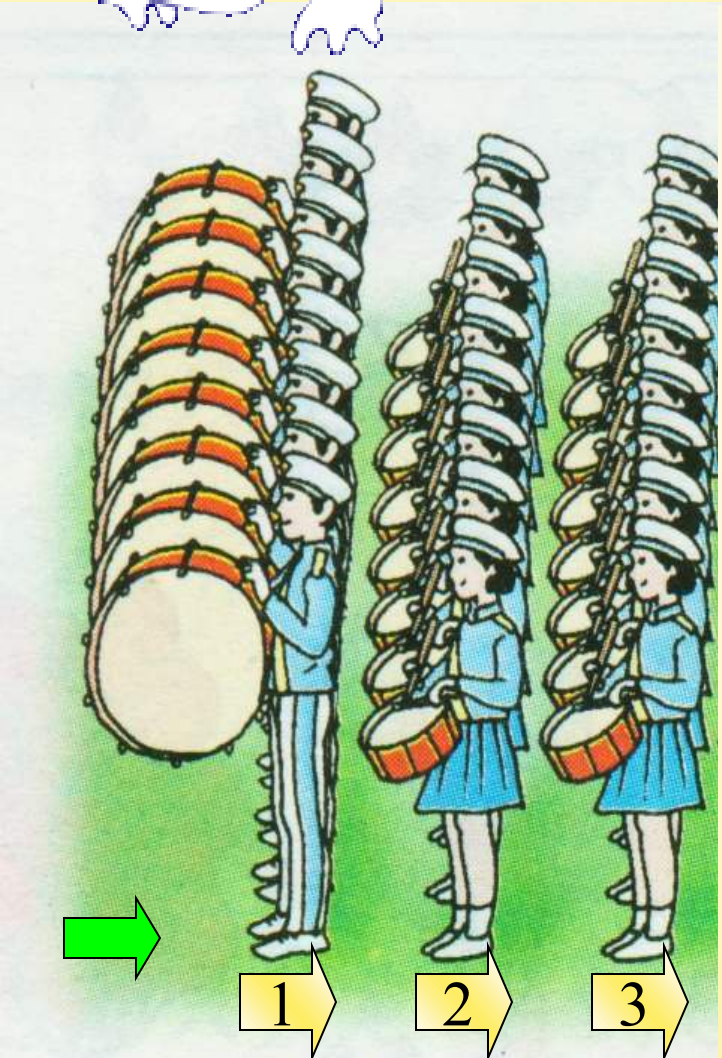

3列军乐队有多少人？

3个8　　8+8+8= 24

探究新知

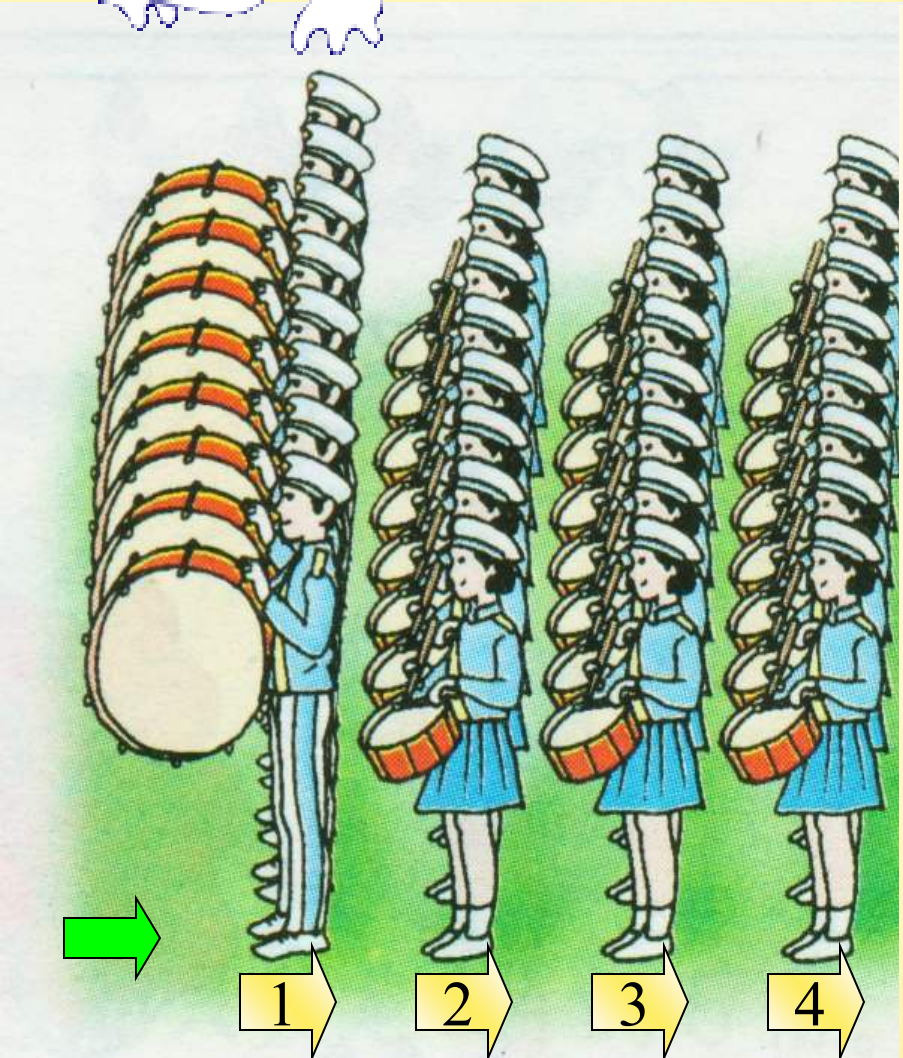

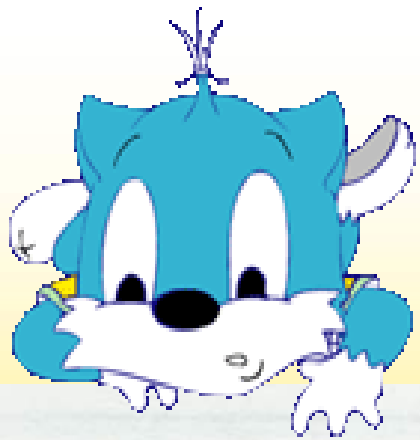

4列军乐队有多少人？

4个8　8+8+8+8=　32

探究新知

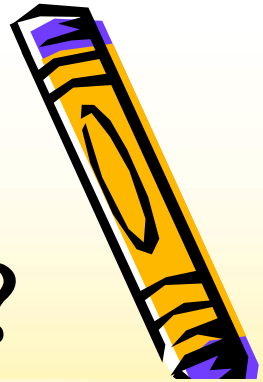

5列军乐队有多少人？

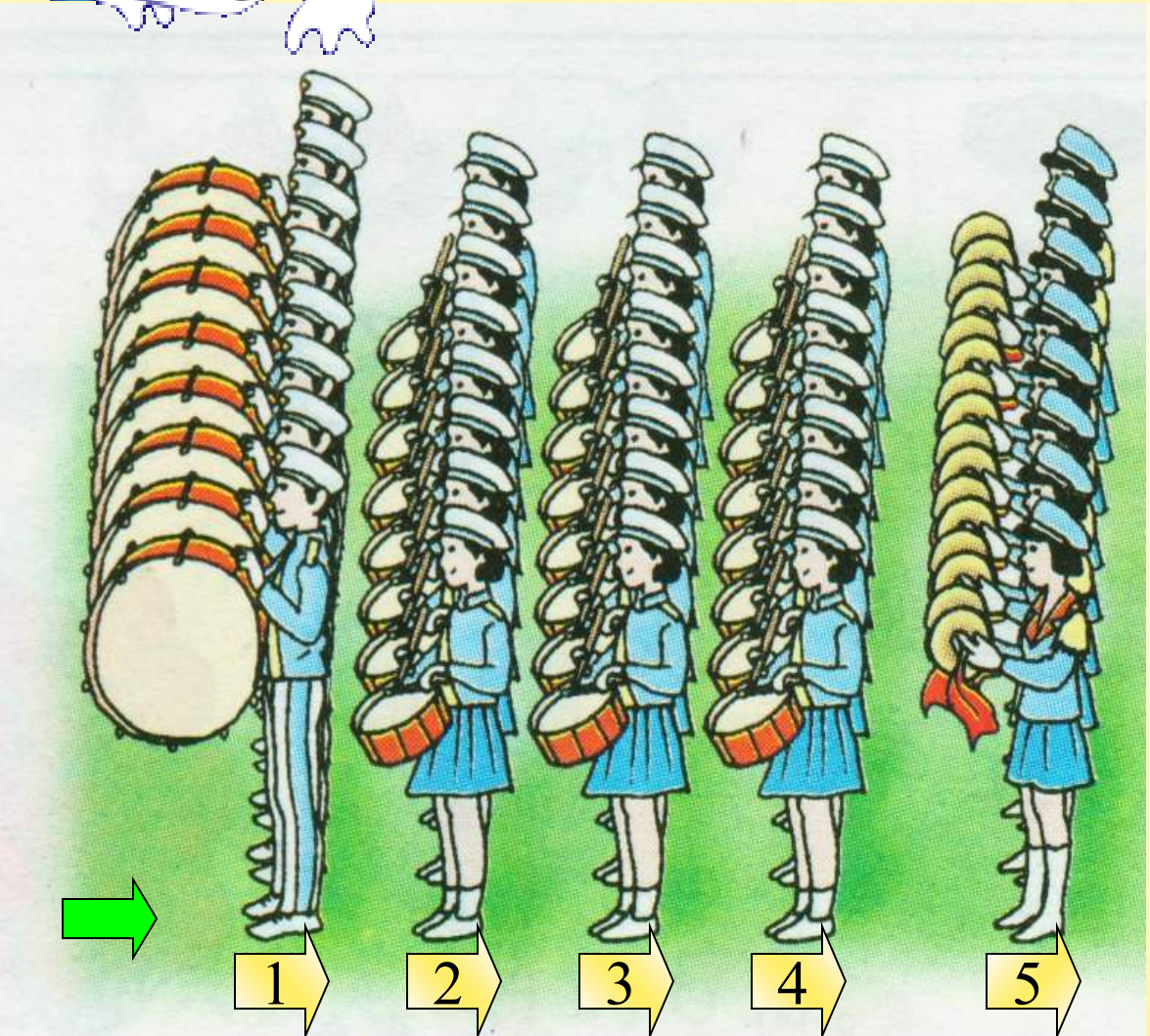

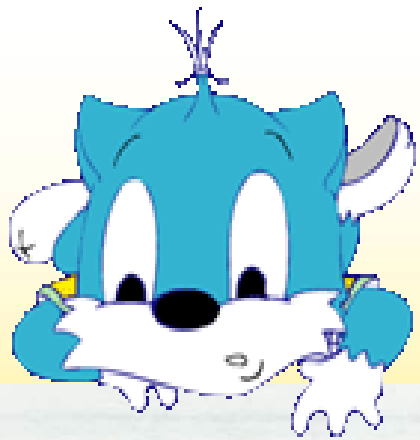

5个8

8+8+8+8+8= 40

探究新知

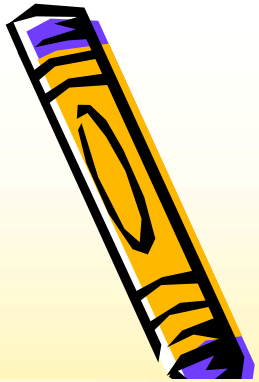

6列军乐队有多少人？

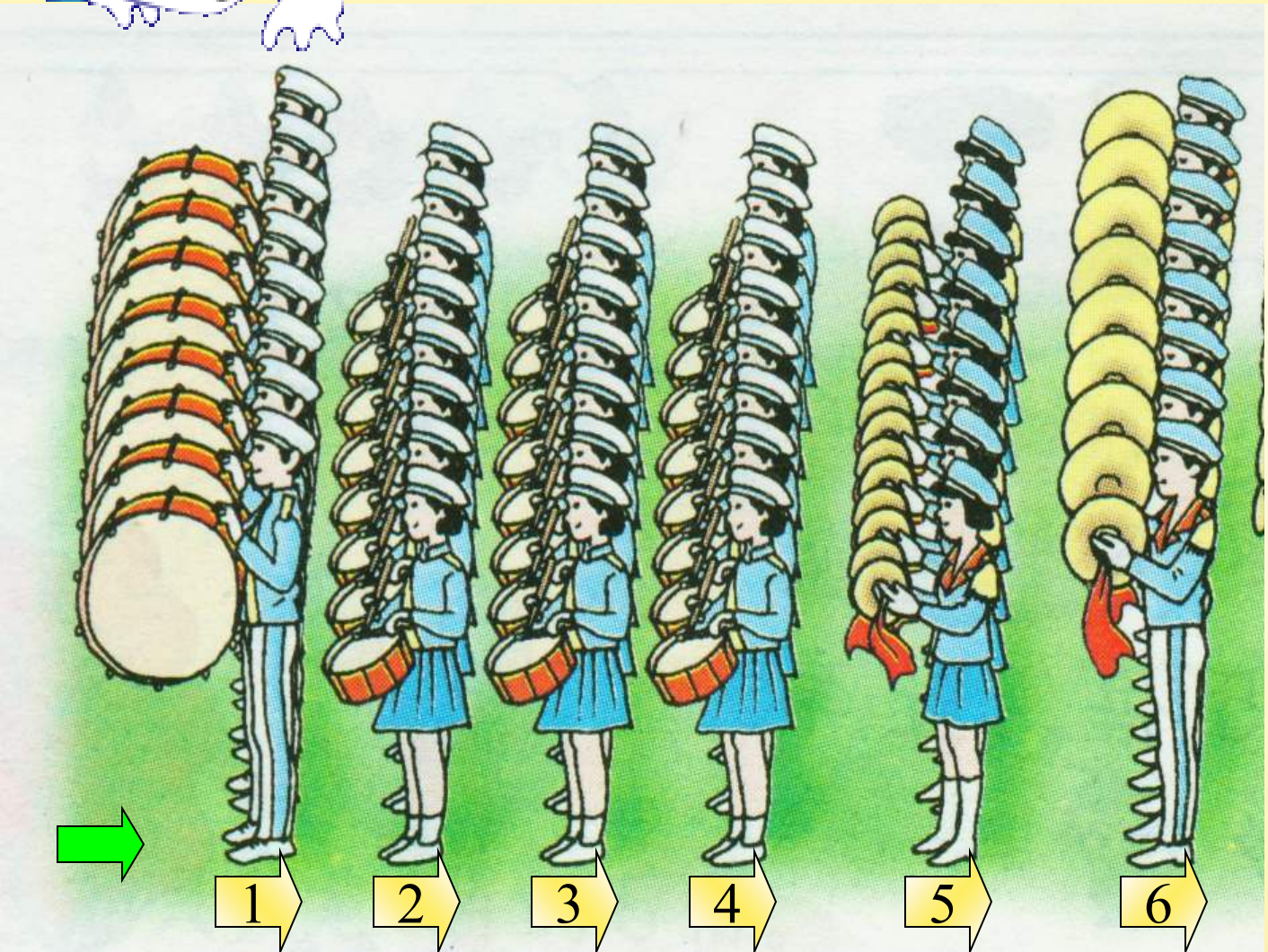

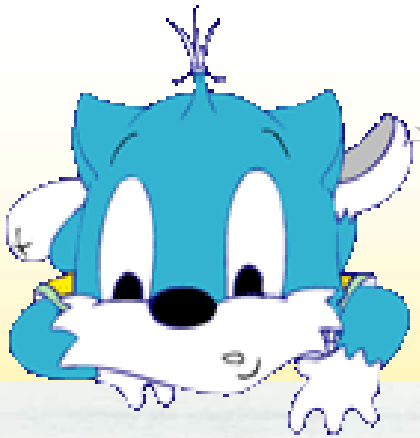

6个8

8+8+8+8+8+8= 48

探究新知

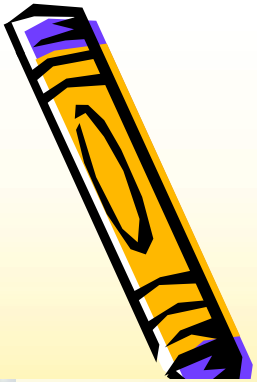

7组仪仗队有多少人？

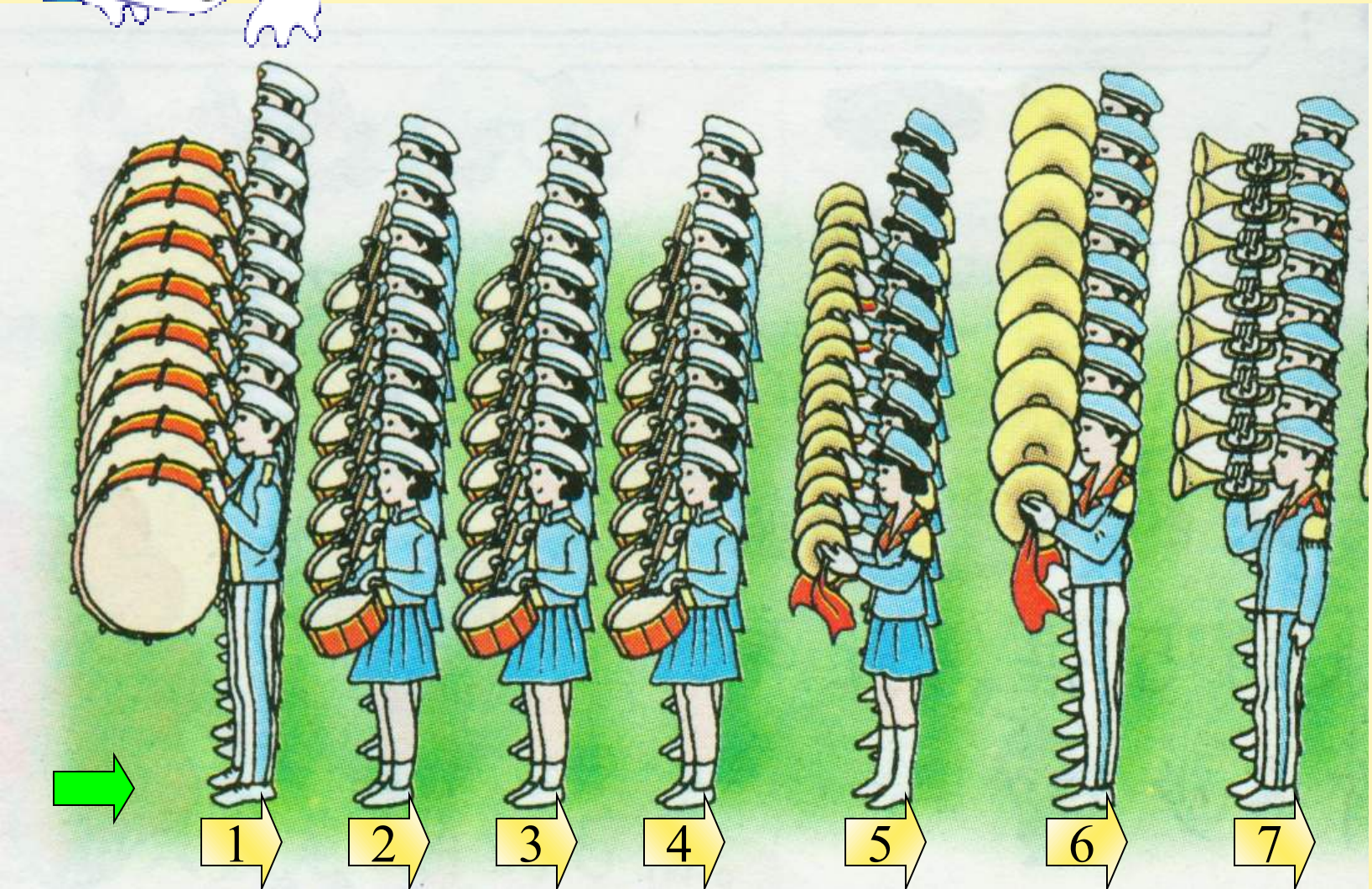

7个8

探究新知

8组仪仗队有多少人？

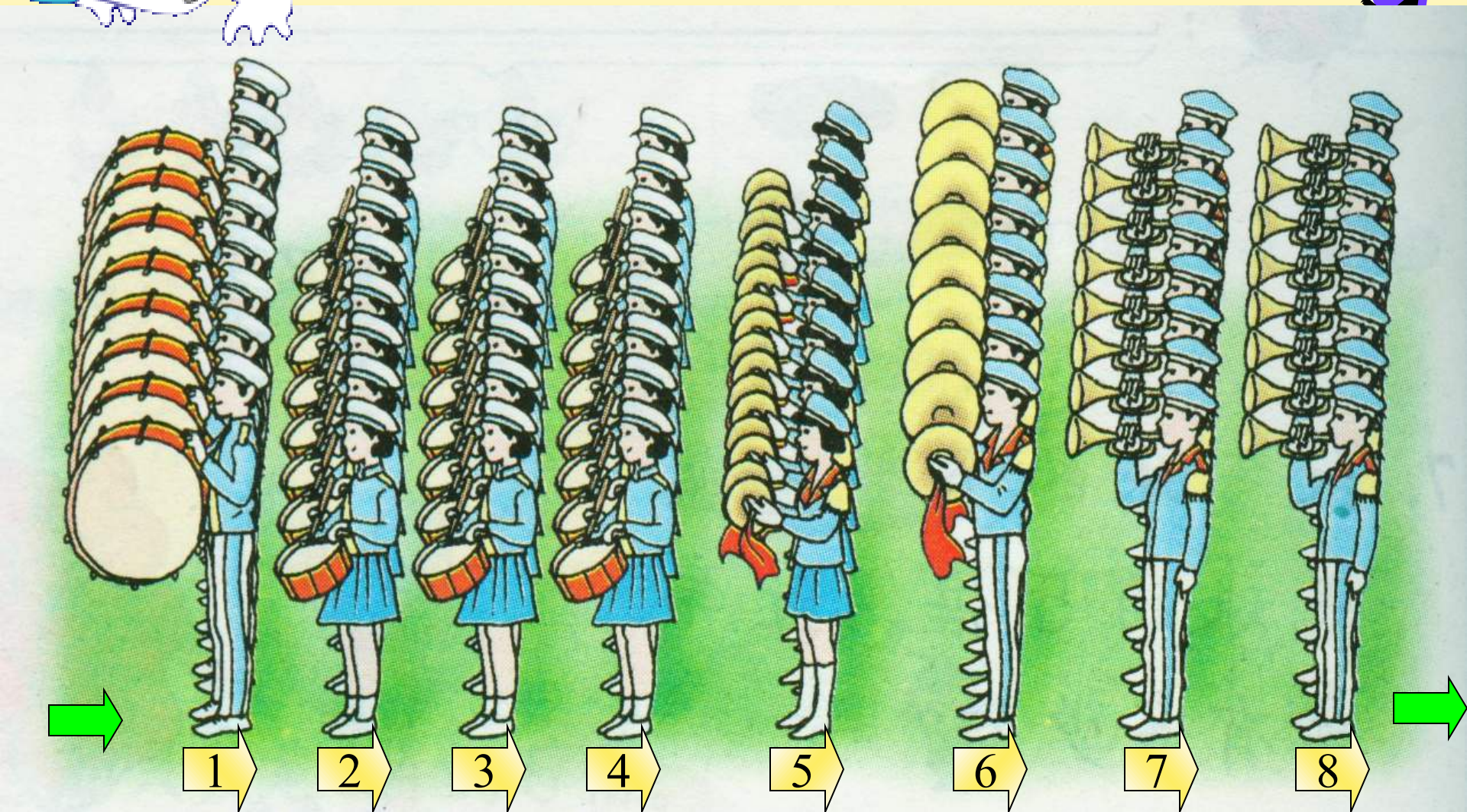

以上内容仅为本文档的试下载部分，为可阅读页数的一半内容。如要下载或阅读全文，请访问：https://d.book118.com/688067126053007002